Phép cộng và phép trừ

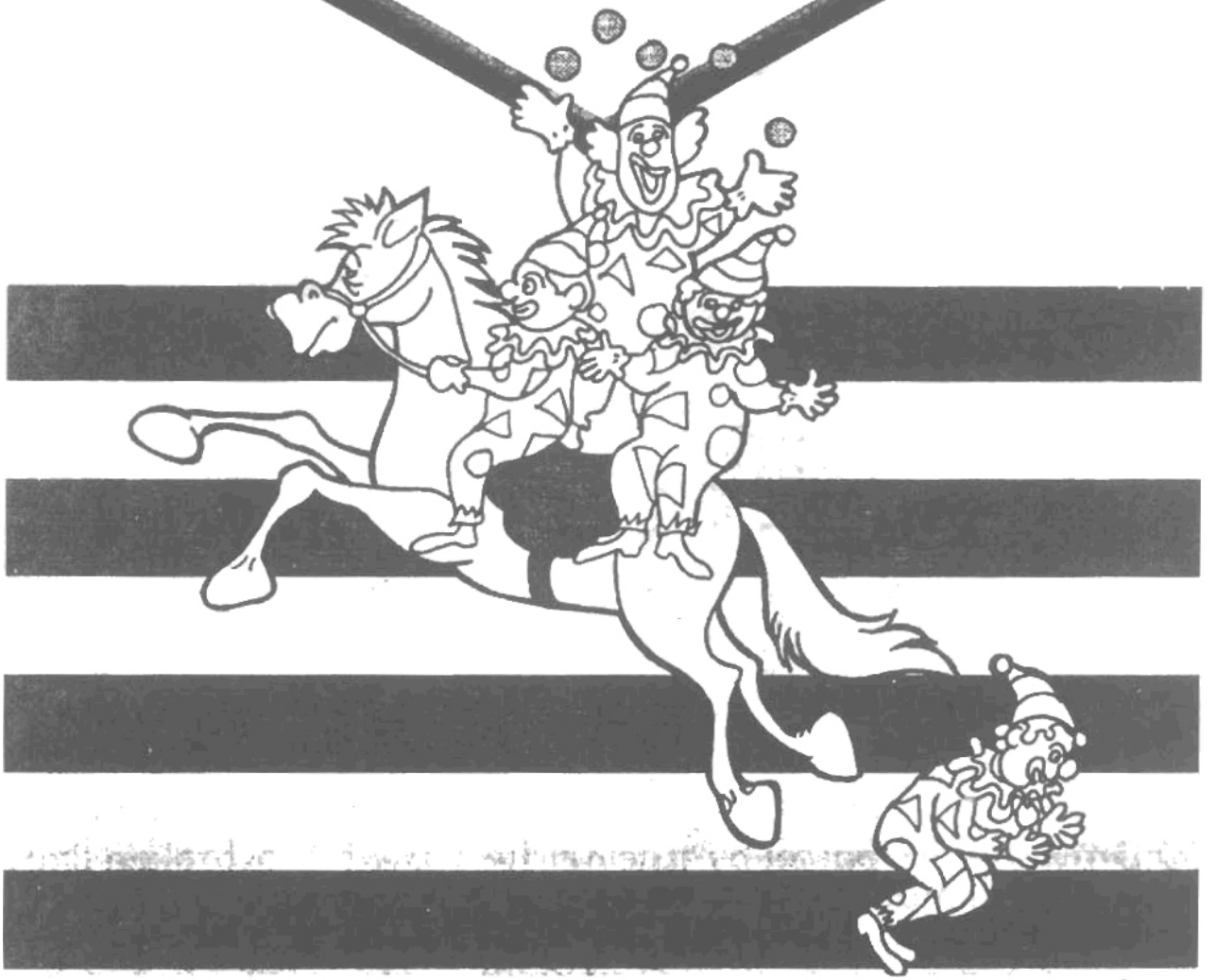

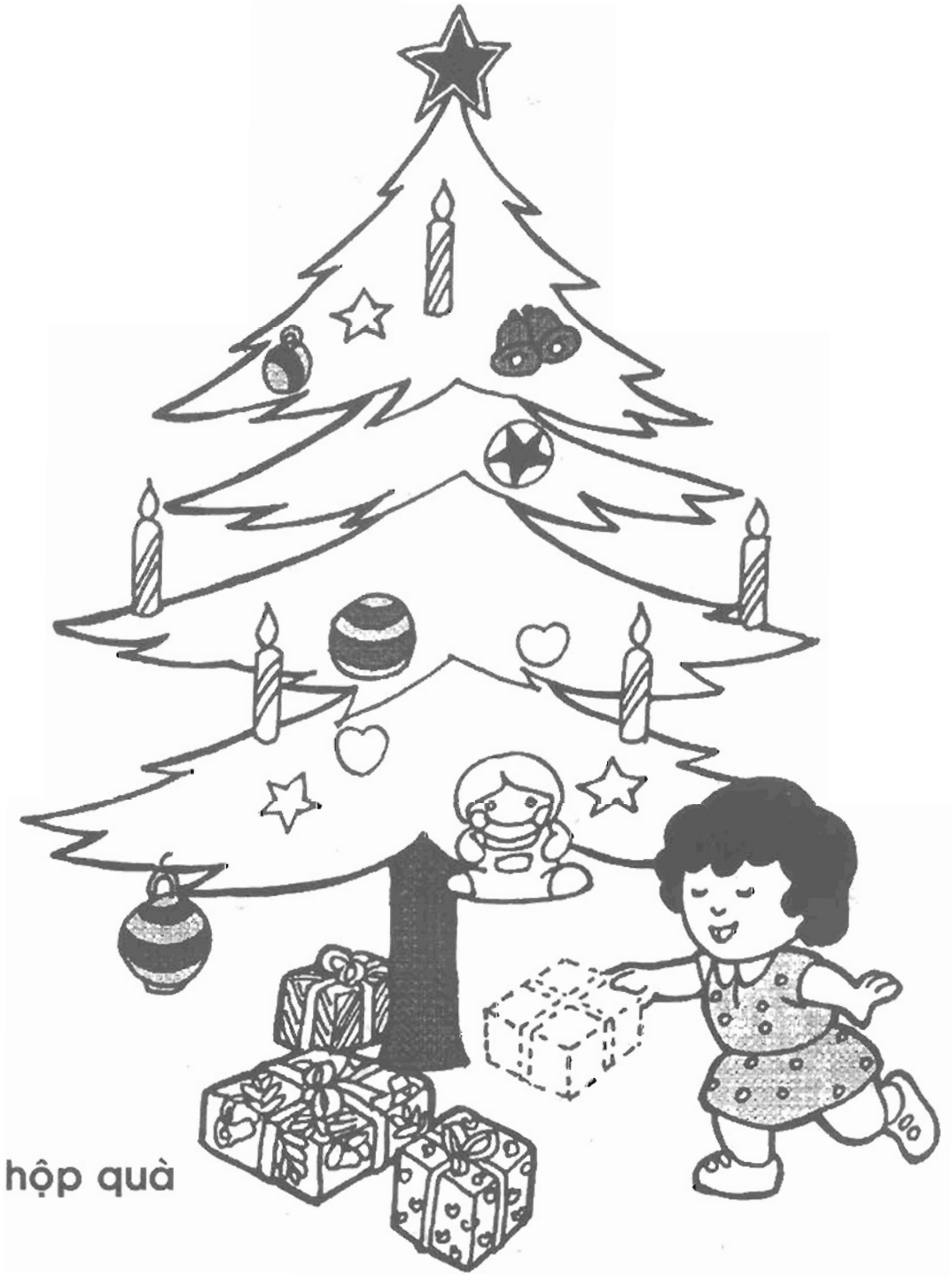

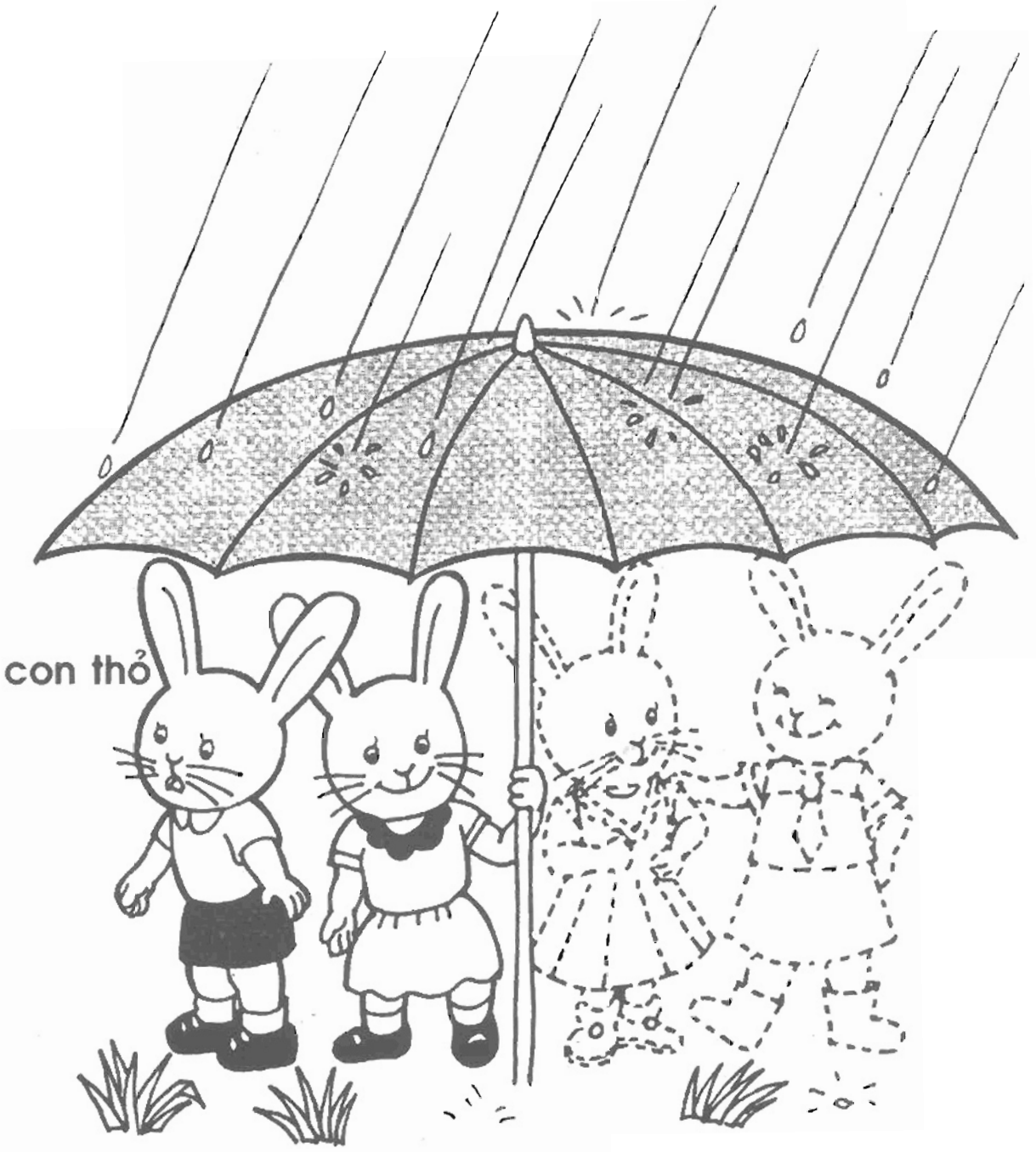

Có 3 hộp quà.
Vẽ thêm một hộp quà bằng cách đồ nét.
Có tổng cộng bao nhiêu hộp quà?

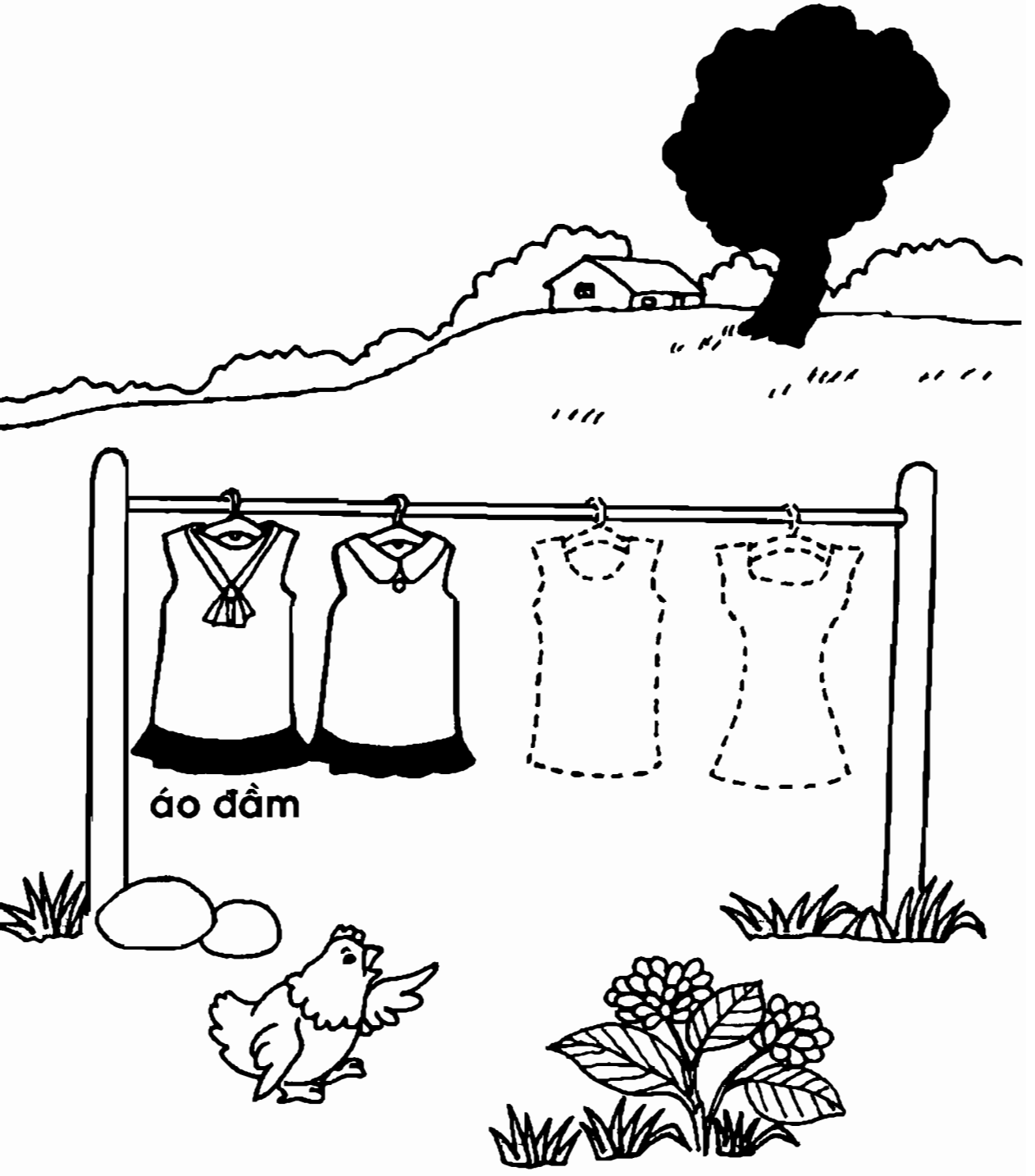

Có 2 con thỏ.
Vẽ thêm 2 con thỏ bằng cách đồ nét.
Có tổng cộng bao nhiêu con thỏ?

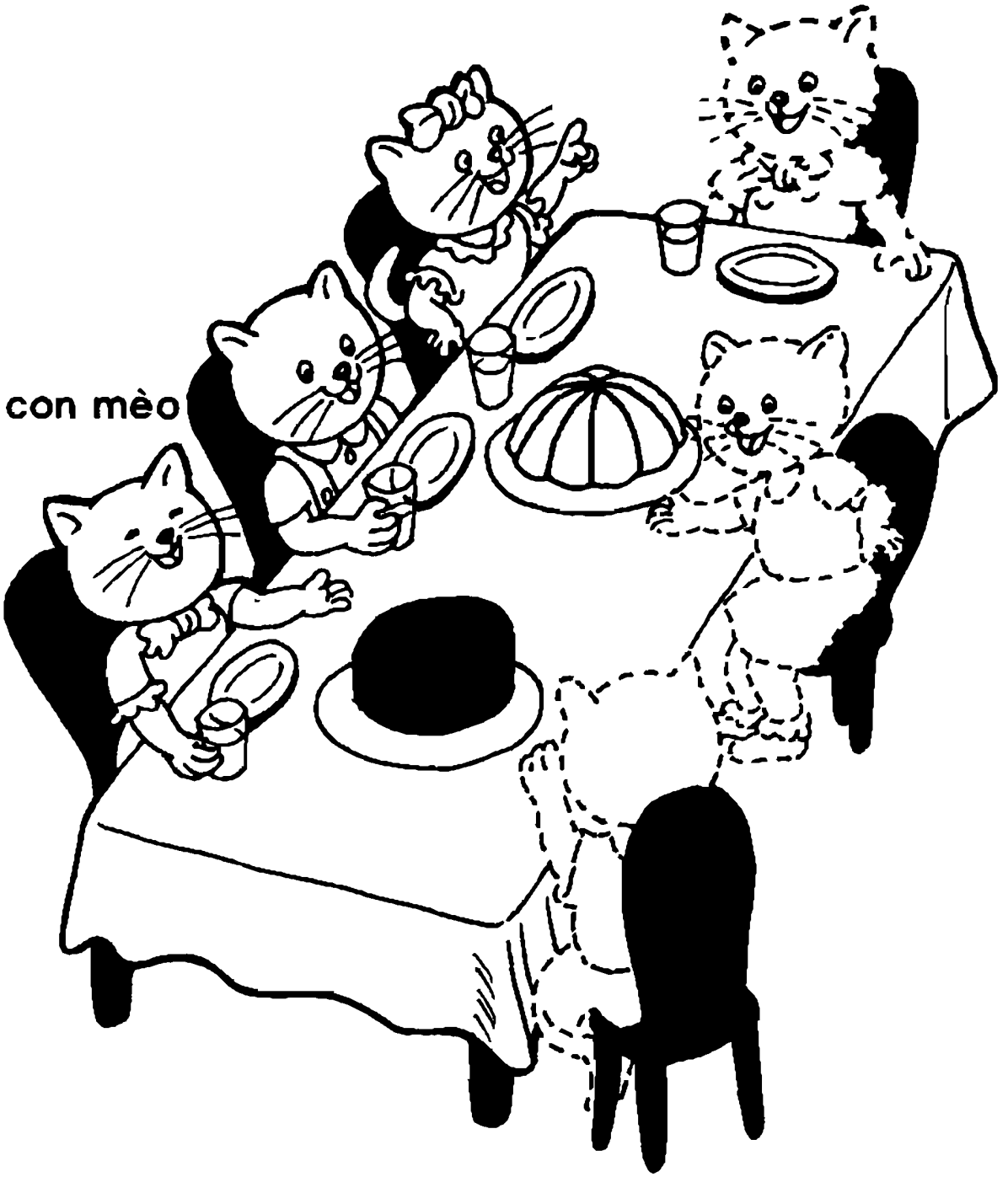

Có 2 chiếc áo đầm.
Vẽ thêm hai chiếc áo đầm bằng cách đồ nét.
Có tổng cộng bao nhiêu chiếc áo đầm?

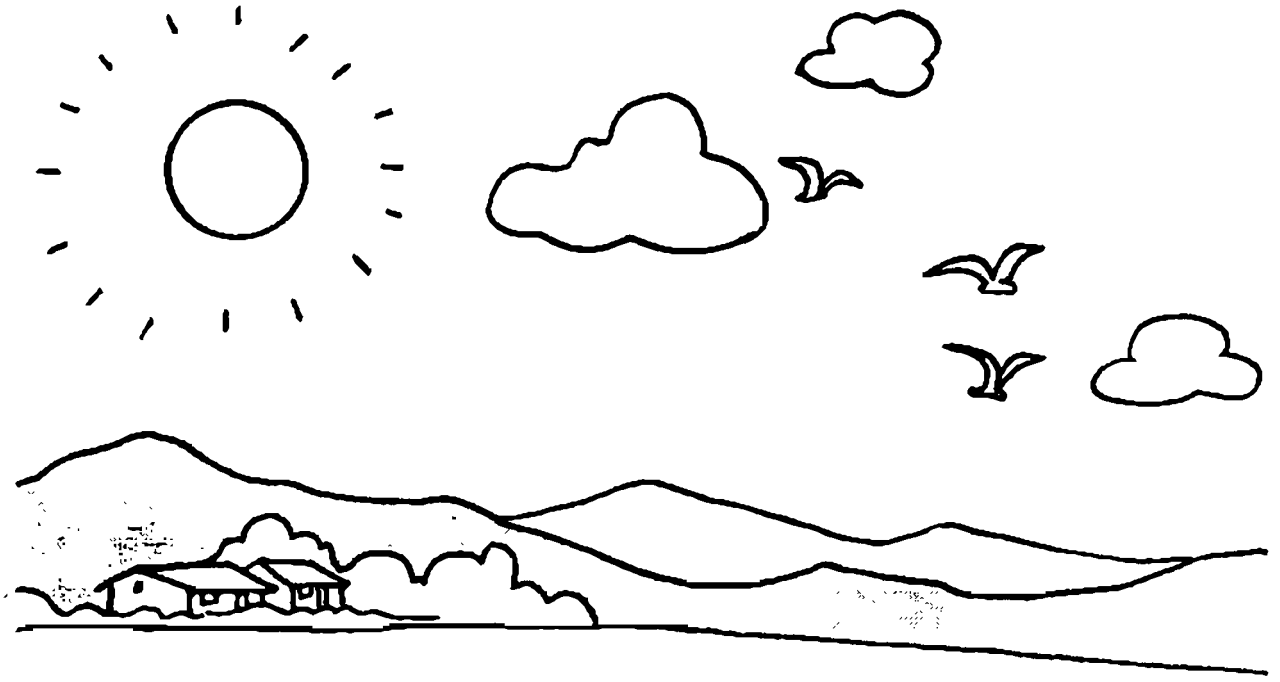

Có 3 con mèo.
Vẽ thêm 3 con mèo bằng cách đồ nét.
Có tổng cộng bao nhiêu con mèo?

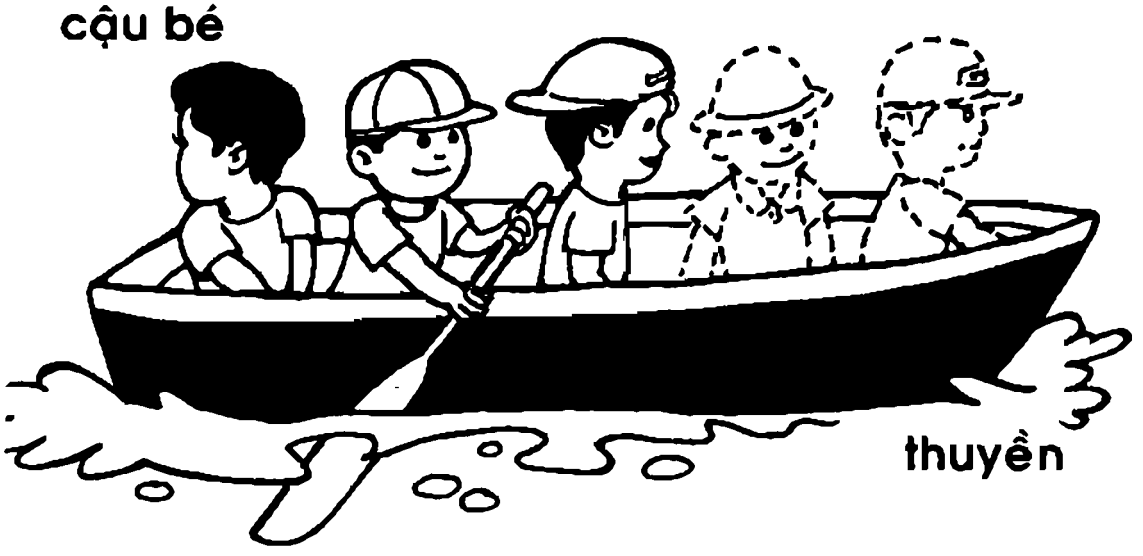

Có 3 cậu bé trên thuyền.
Vẽ thêm hai cậu bé bằng cách đồ nét.
Có tổng cộng bao nhiêu cậu bé?

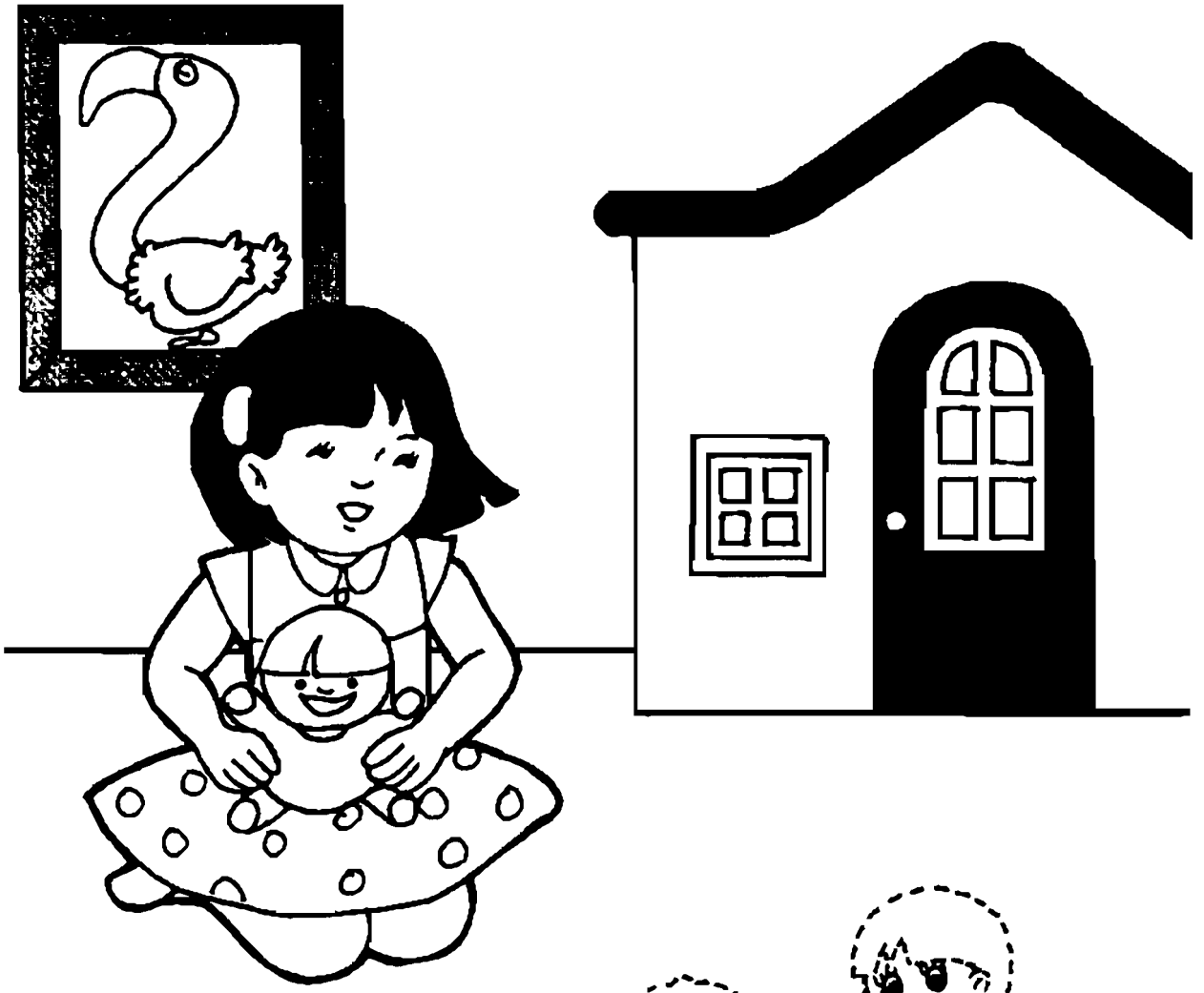

búp bê

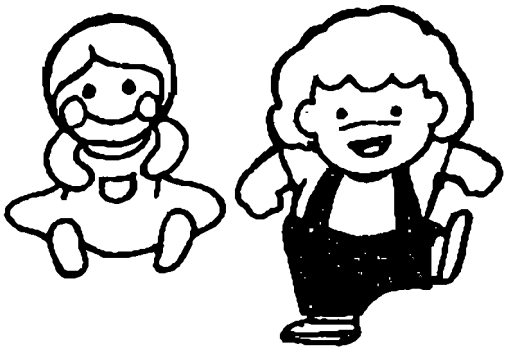

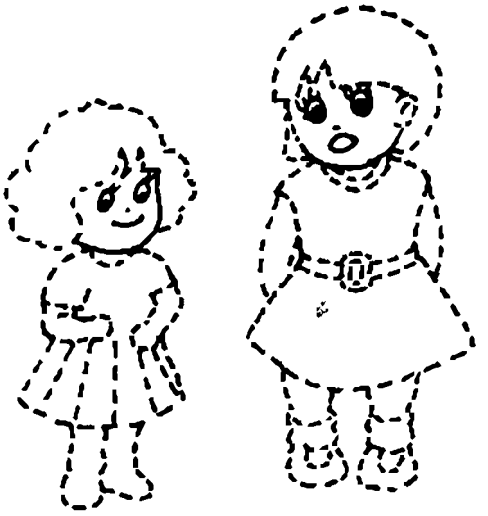

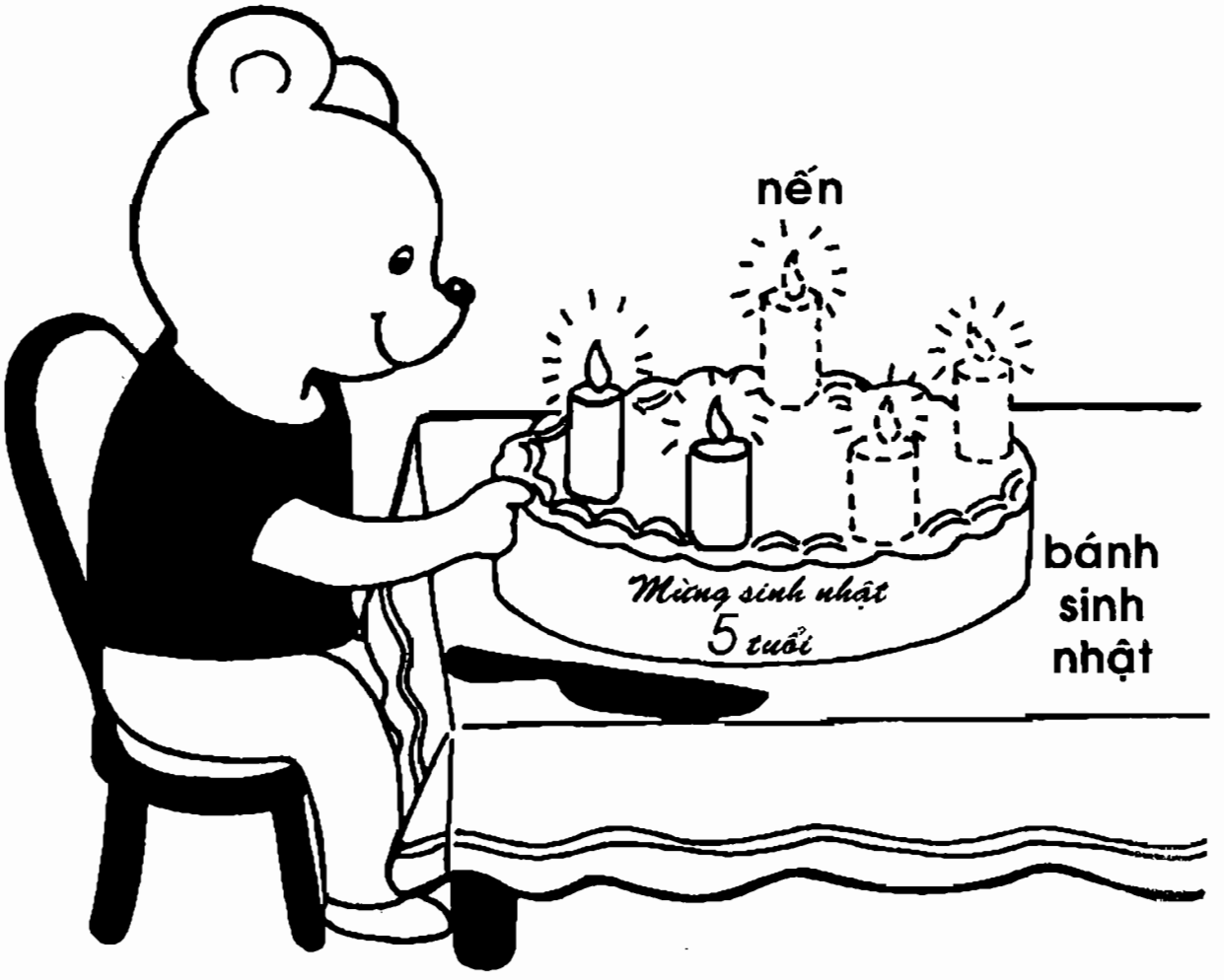

Mai có 3 con búp bê.
Vẽ thêm hai con búp bê bằng cách đồ nét.
Có tổng cộng bao nhiêu con búp bê?

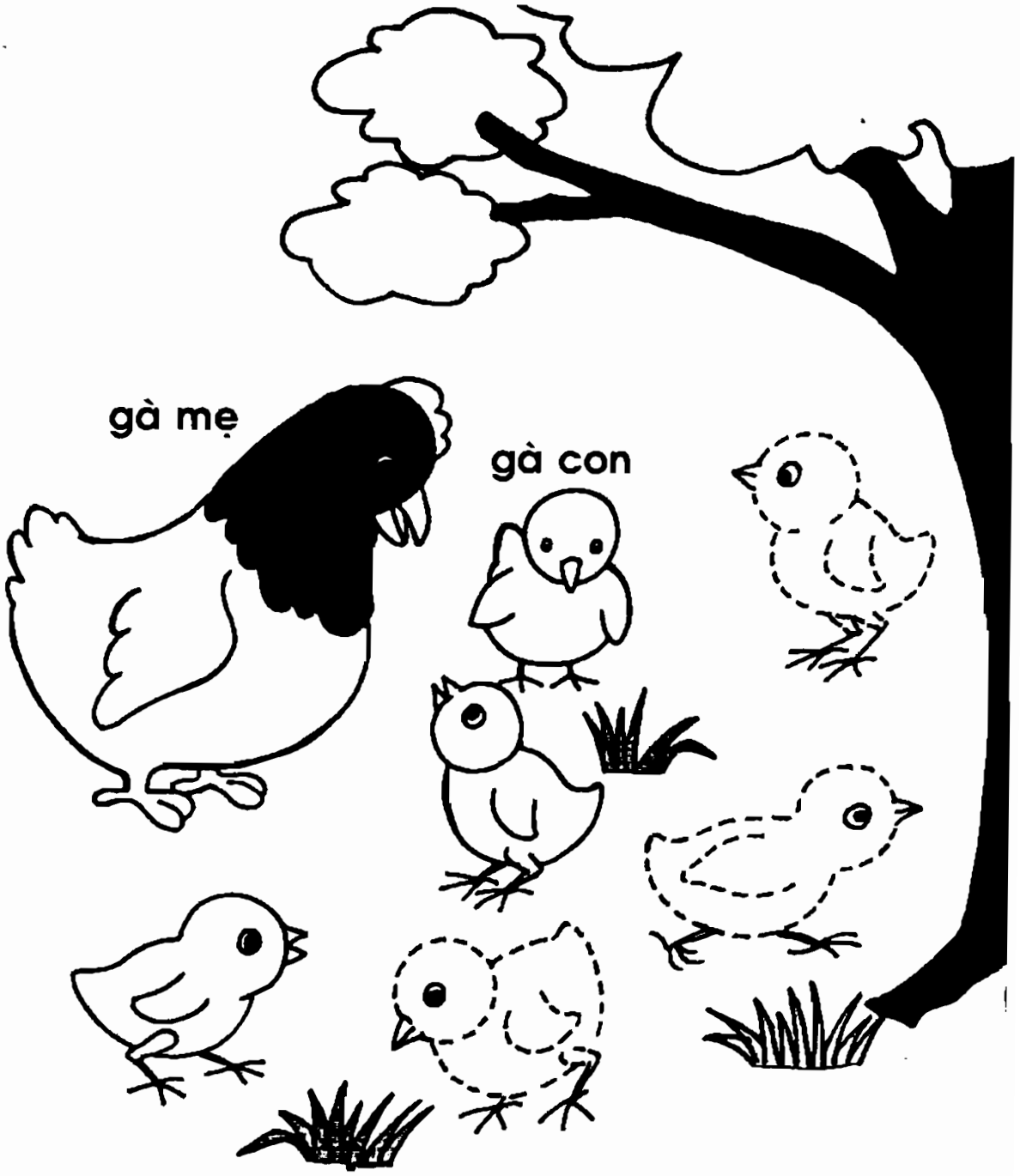

Có 2 ngọn nến trên chiếc bánh sinh nhật.
Vẽ thêm 3 ngọn nến bằng cách đồ nét.
Có tổng cộng bao nhiêu ngọn nến?

Gà mẹ có 3 chú gà con.
Vẽ thêm 3 chú gà con bằng cách đồ nét.
Có tổng cộng bao nhiêu chú gà con?

quả cam

Có 4 quả cam.
Vẽ thêm 4 quả cam bằng cách đồ nét.
Có tổng cộng bao nhiêu quả cam?

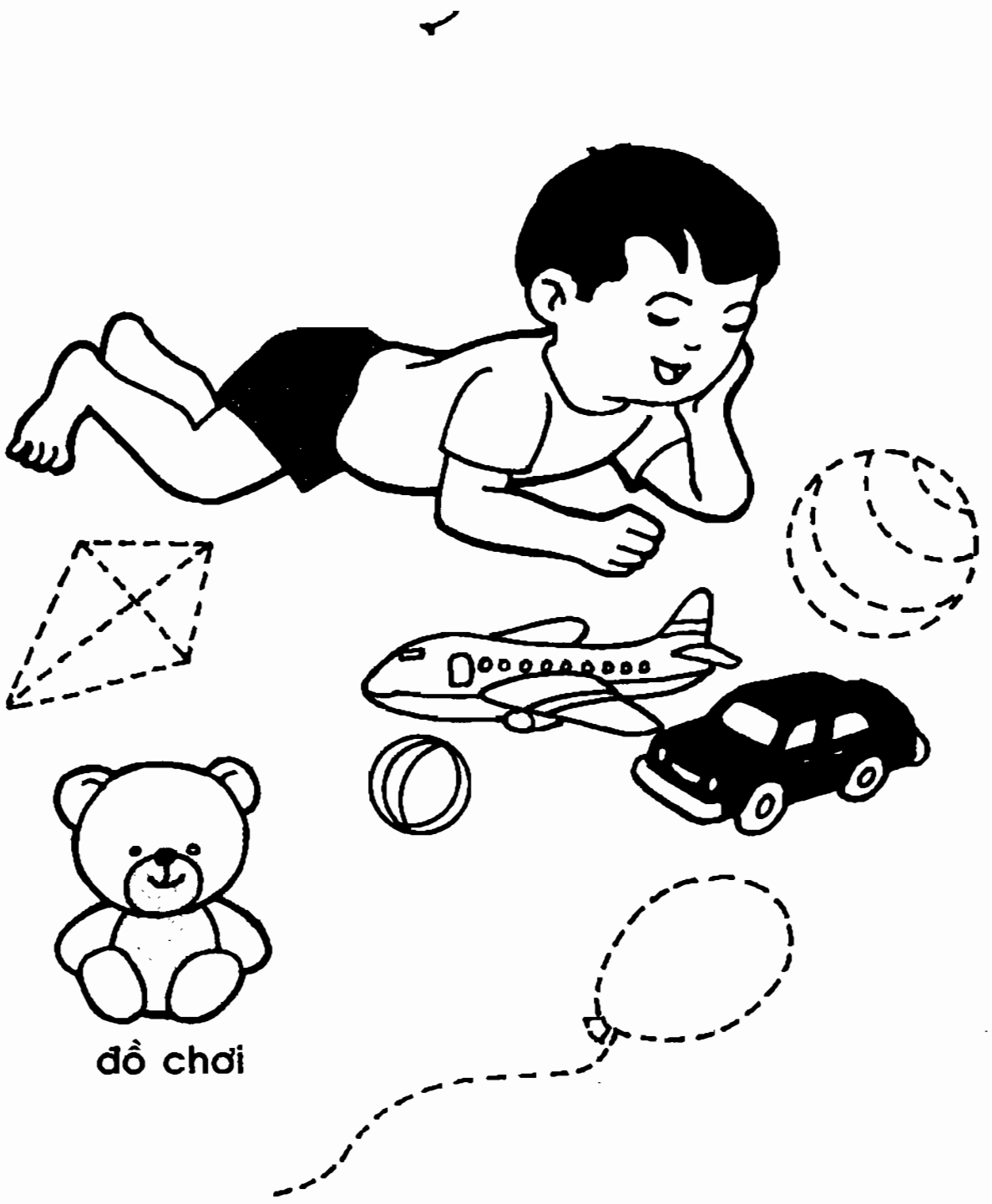

đèn lồng

Có 5 cái đèn lồng.
Vẽ thêm 3 đèn lồng nữa.
Có tổng cộng bao nhiêu đèn lồng?

An có 4 món đồ chơi.
Vẽ thêm 3 món đồ chơi nữa bằng cách đồ nét.
Có tổng cộng bao nhiêu món đồ chơi?

bóng bay

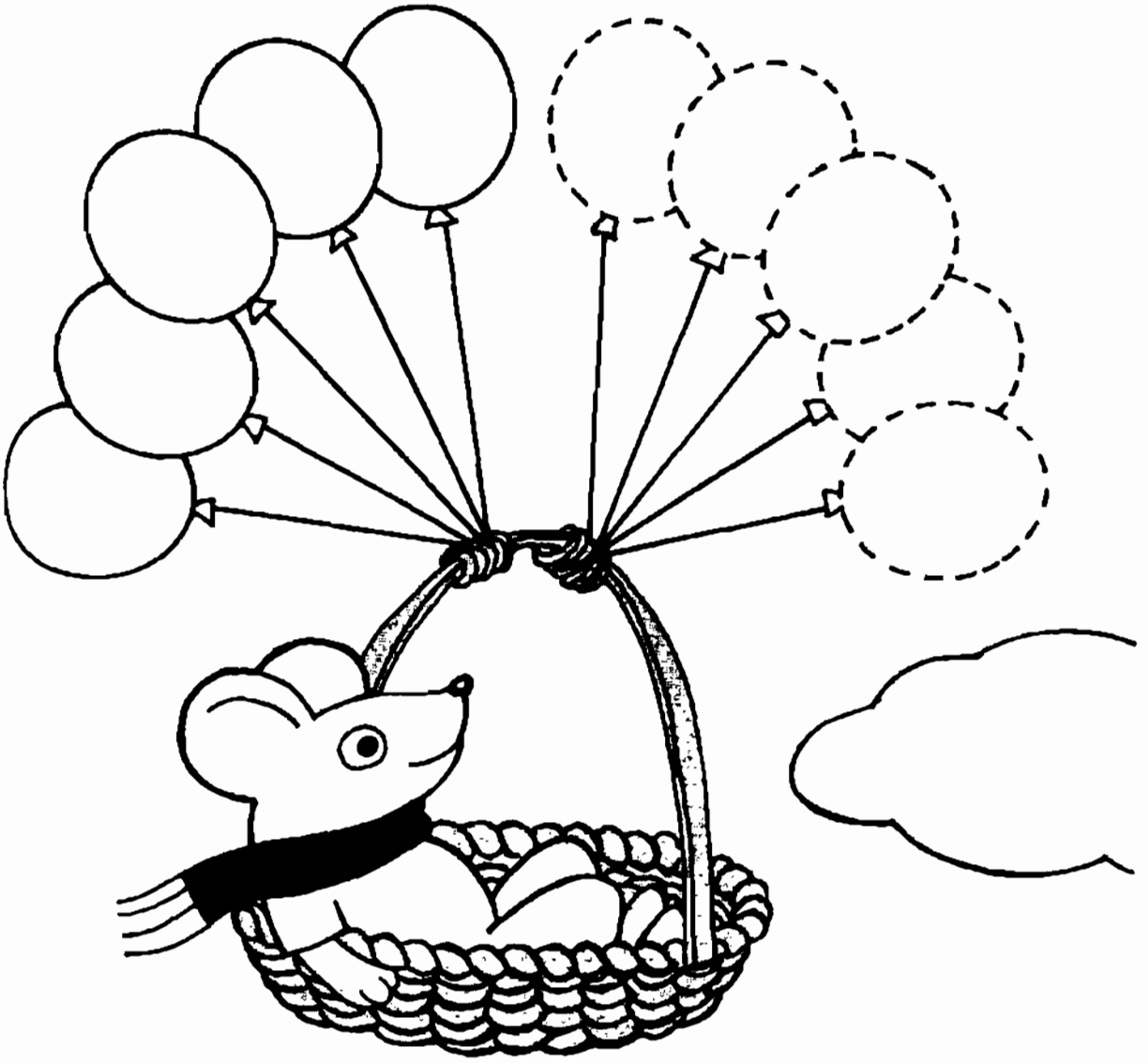

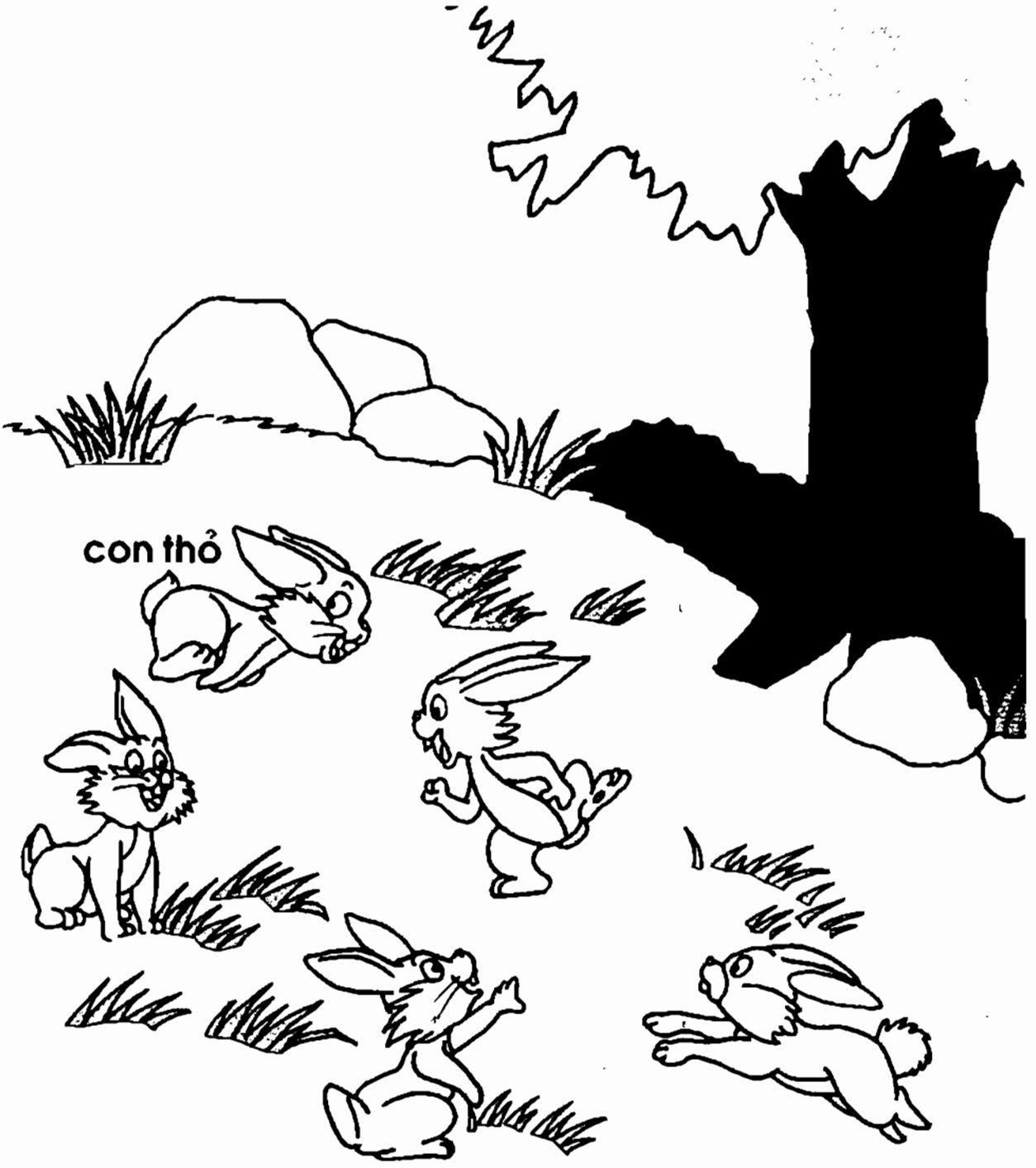

Có 5 quả bóng bay.
Vẽ thêm 5 quả bóng nữa bằng cách đồ nét.
Có tổng cộng bao nhiêu quả bóng bay?

Có bao nhiêu chú thỏ?
Gạch đi 1 chú.
Còn lại bao nhiêu chú thỏ?

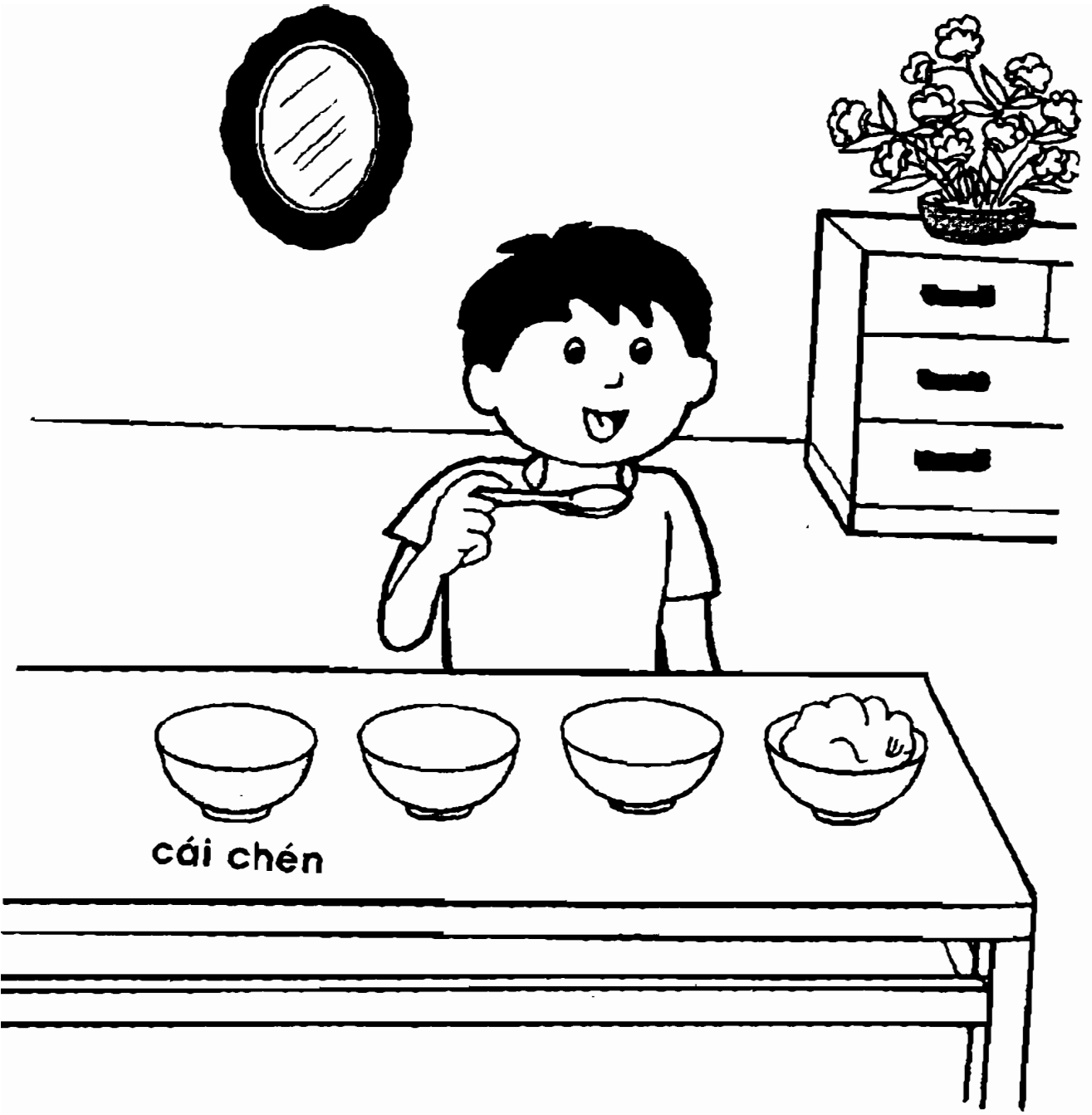

con chó

Có bao nhiêu chú chó?
Gạch đi 2 chú.
Còn lại bao nhiêu chú chó?

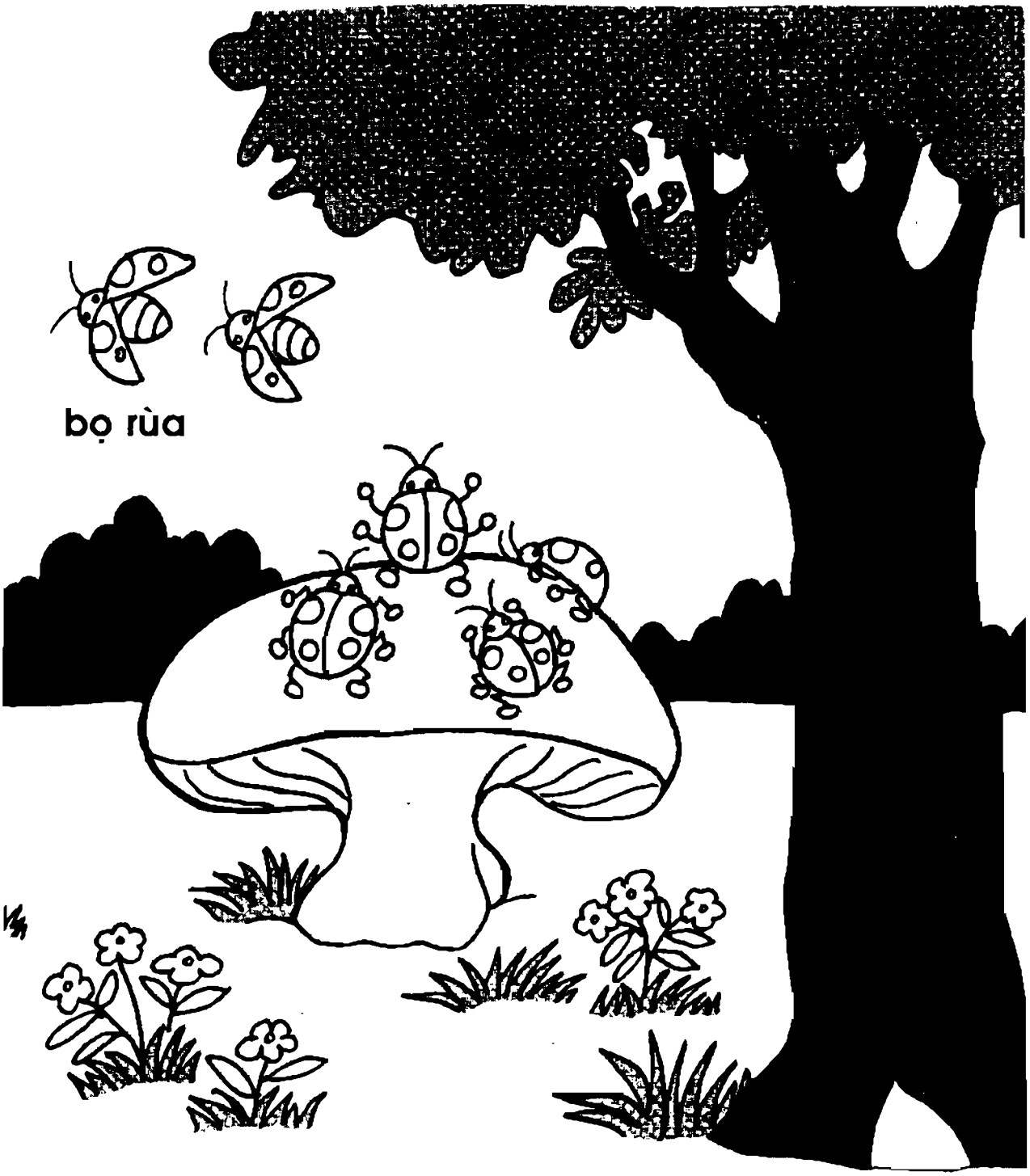

Có 4 cái chén.
Gạch bỏ 3 cái chén không.
Còn lại bao nhiêu cái chén?

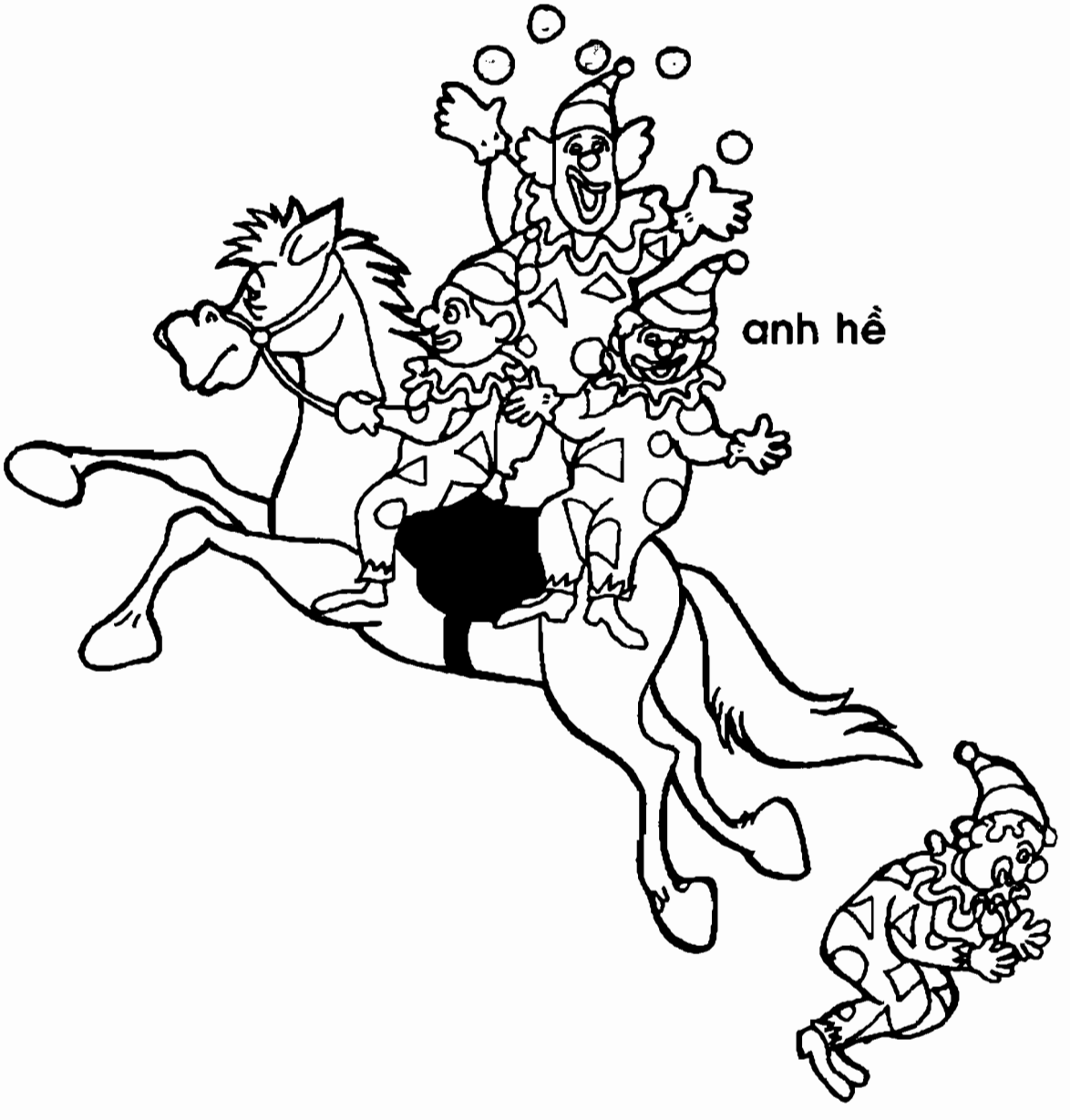

Có 6 chú bọ rùa. 2 chú bay đi.
Còn lại bao nhiêu chú bọ rùa?
Tô màu hai chú bọ bay đi.

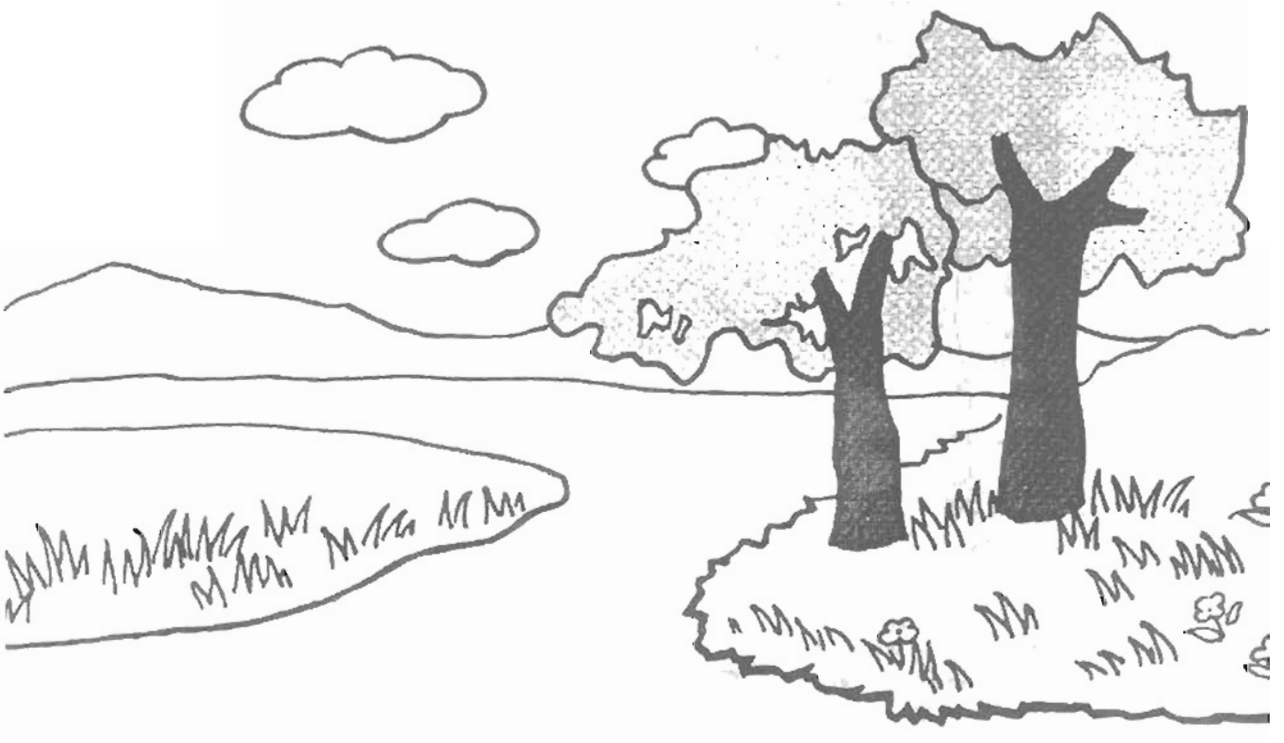

Có 4 anh hề trên ngựa. 1 anh nhảy xuống.
Còn lại bao nhiêu anh hề?
Tô màu anh hề nhảy xuống.

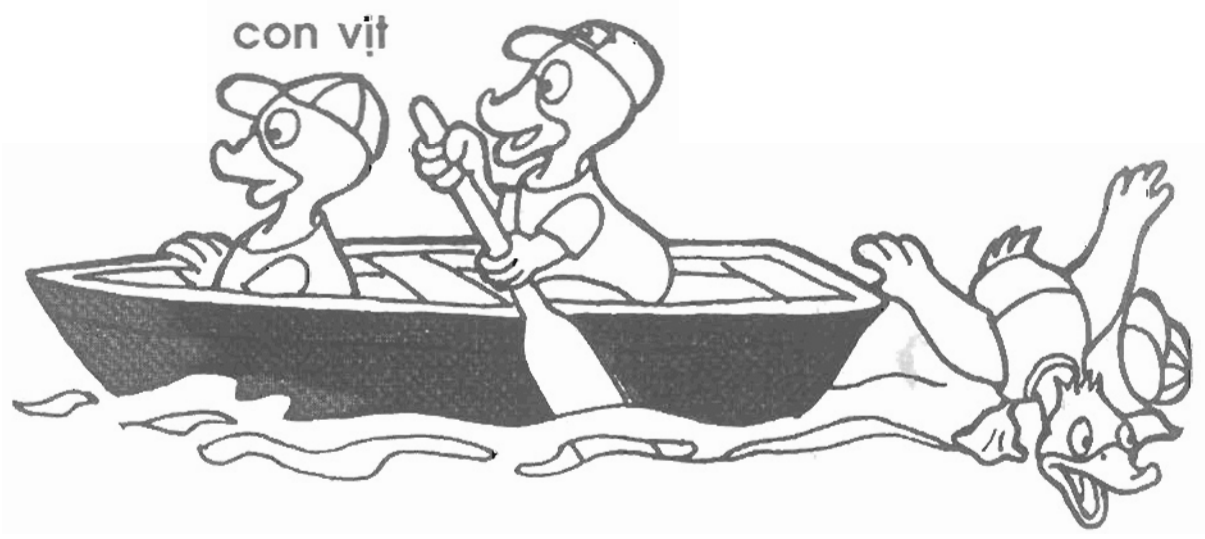

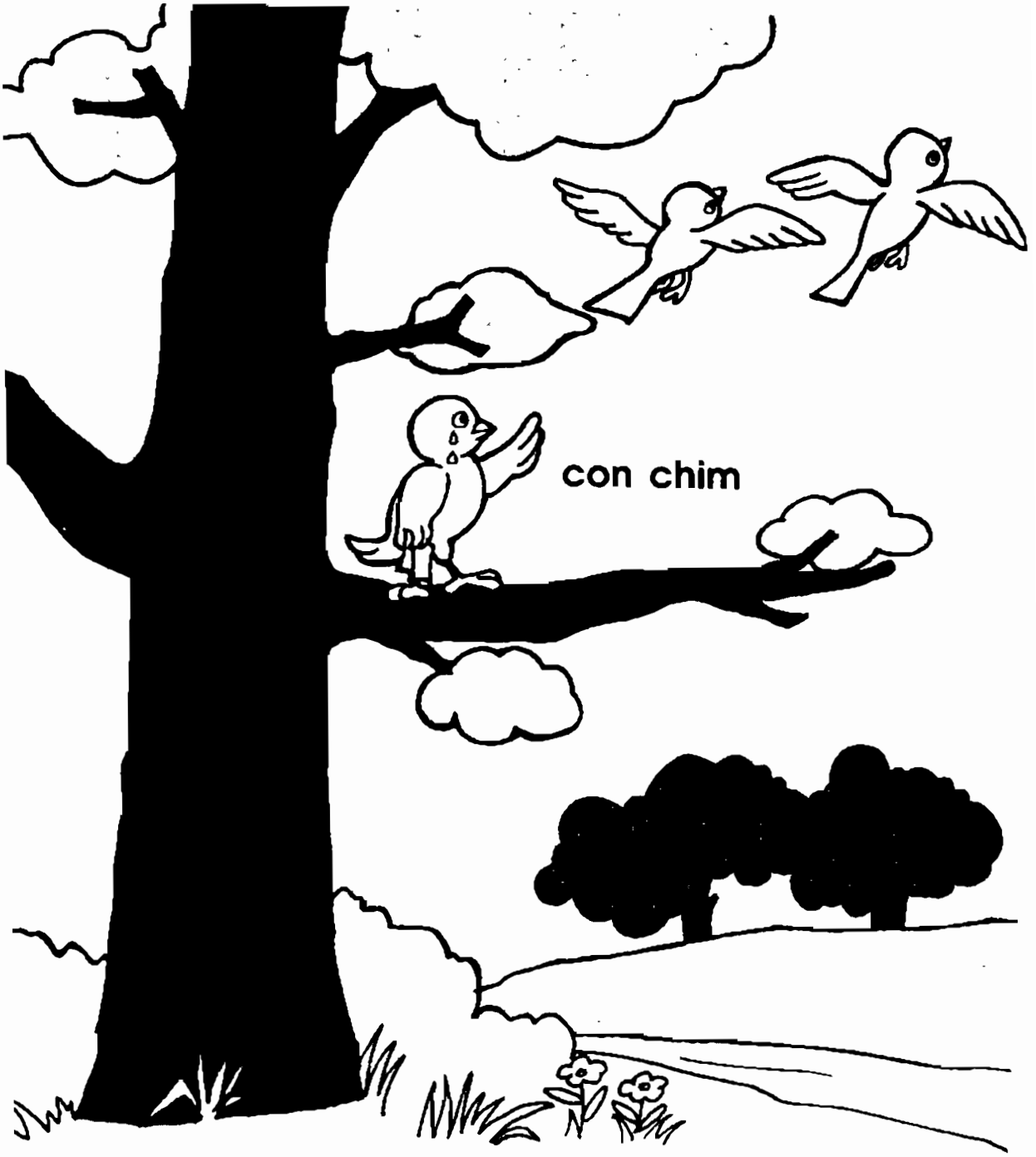

Có 3 chú vịt trên thuyền. 1 chú nhảy khỏi thuyền.
Còn lại bao nhiêu chú vịt?
Tô màu chú vịt nhảy khỏi thuyền.

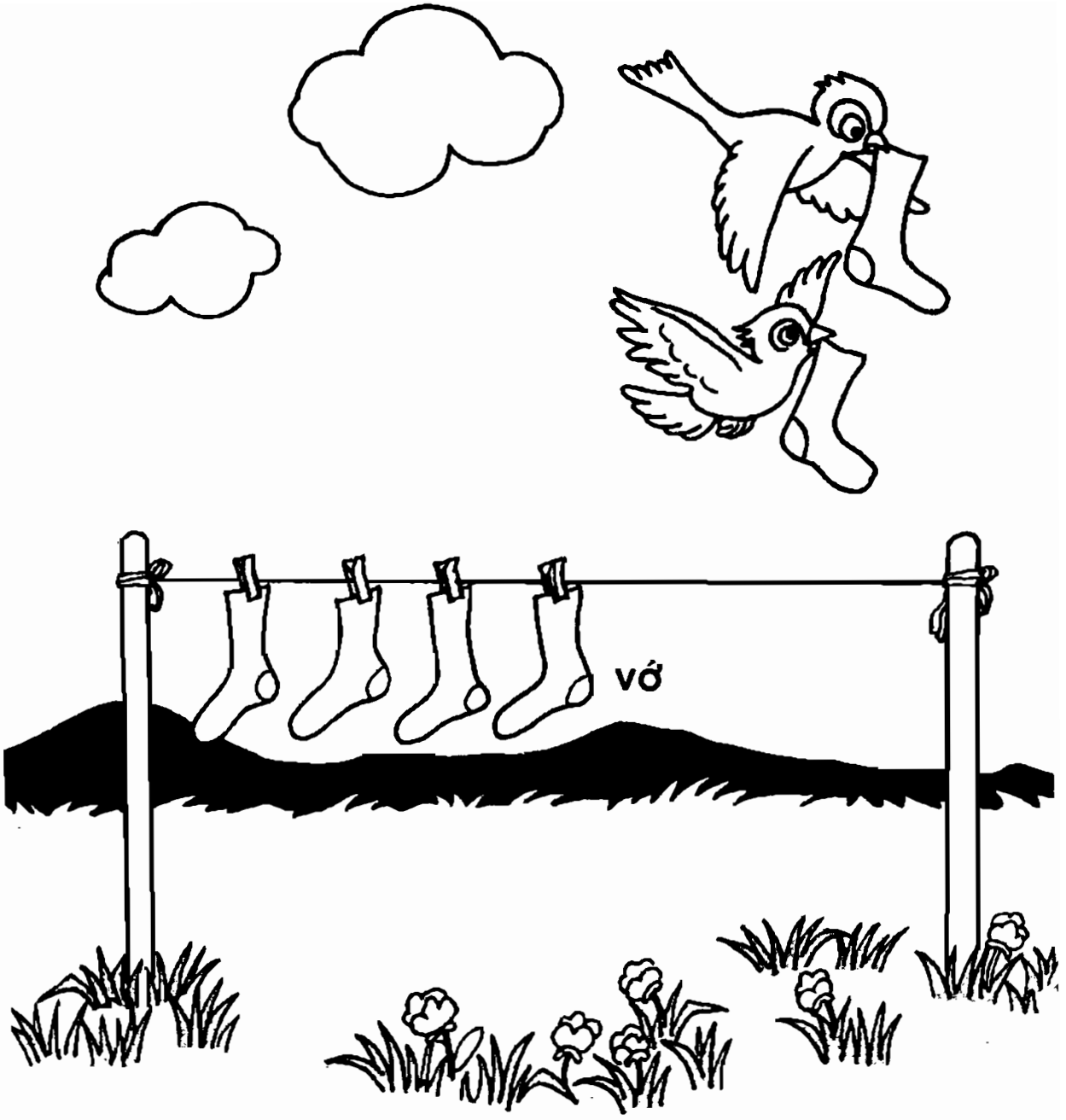

Có 3 chú chim trên cây.
2 chú bay đi.
Còn lại bao nhiêu chú chim?

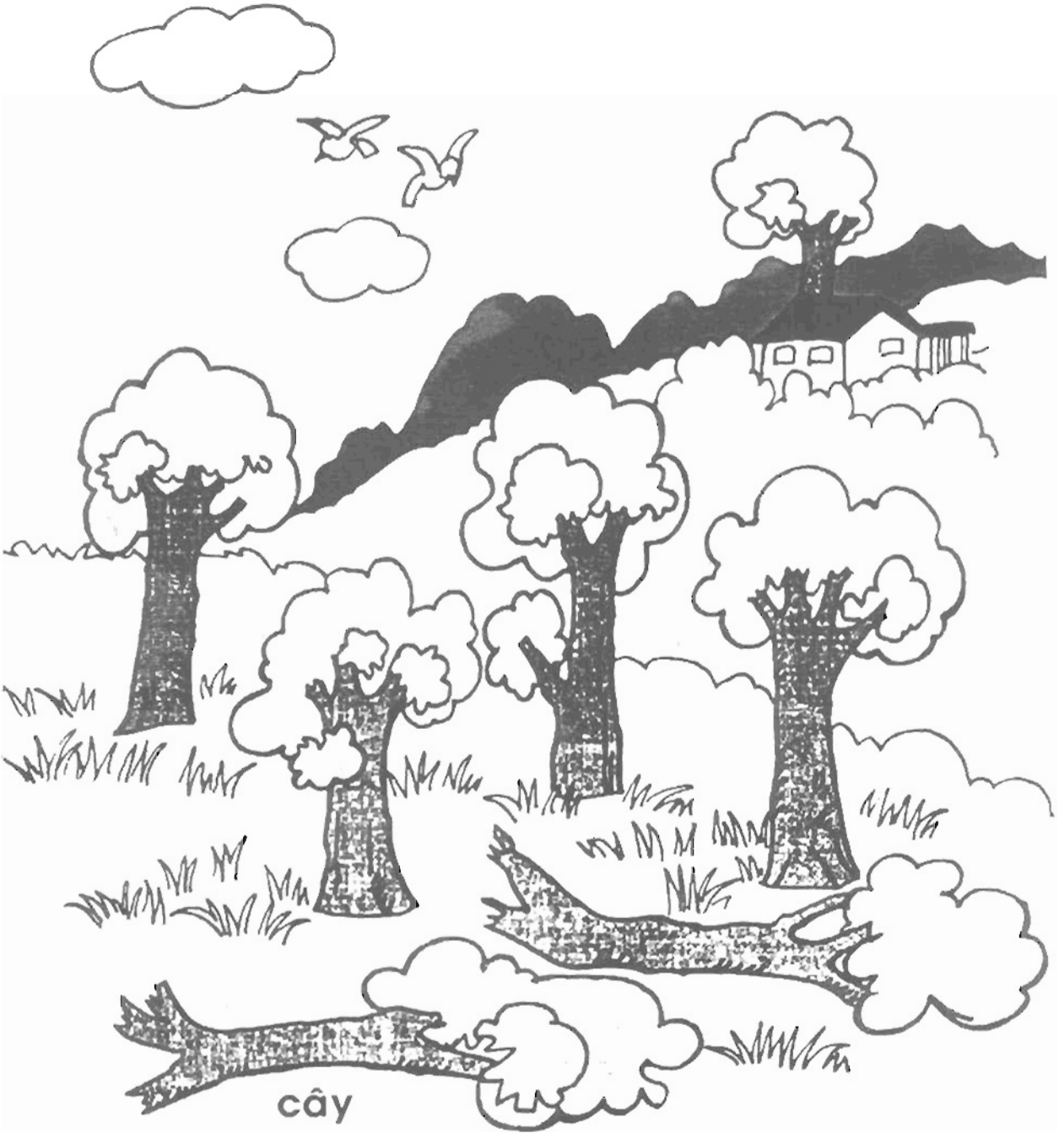

Có 6 chiếc vớ. Hai chú chim cắp đi 2 chiếc.
Còn lại bao nhiêu chiếc vớ?
Tô màu 2 chiếc vớ bị cắp đi.

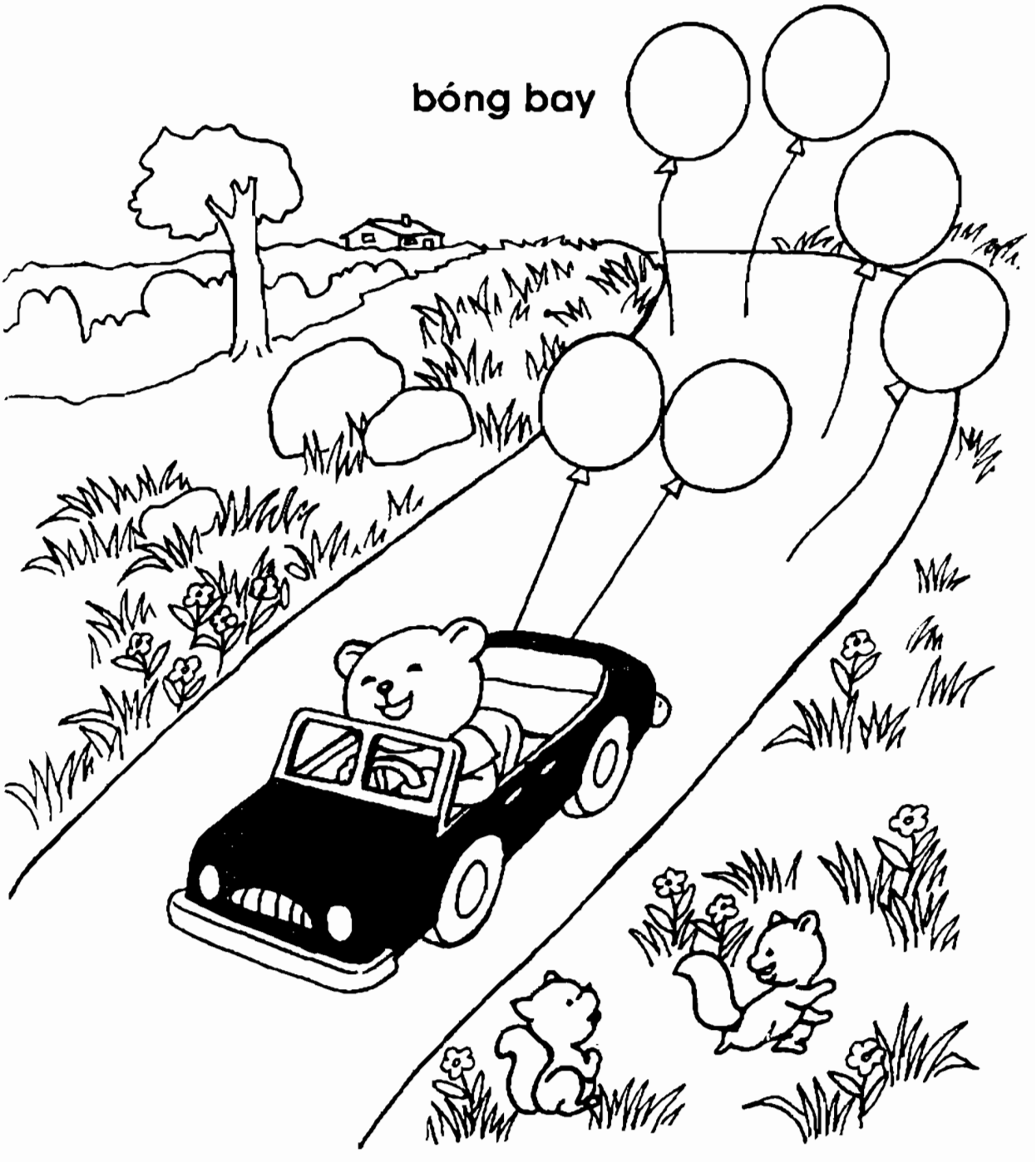

Có 6 cái cây. 2 cây bị đổ.
Còn lại bao nhiêu cây?
Tô màu 2 cây bị đổ.

Có 6 quả bóng bay. 4 quả bay đi.
Còn lại bao nhiêu quả bóng?
Tô màu 4 quả bóng bay đi.

Có 7 quả bóng trên xe. 2 quả rơi ra.
Còn lại bao nhiêu quả bóng?
Tô màu 2 quả bóng rơi ra.

Phép cộng và phép trừ (tiếp theo)

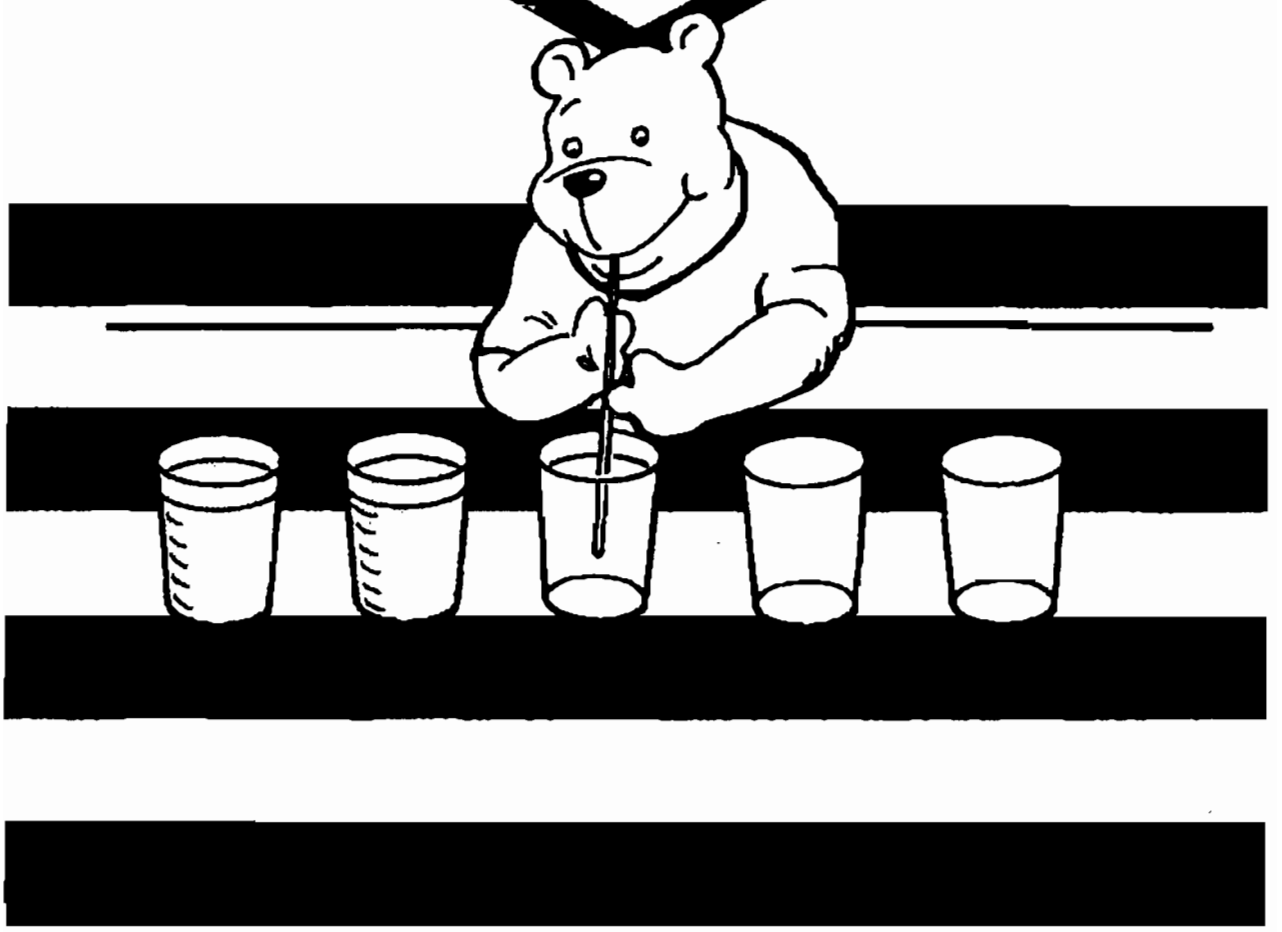

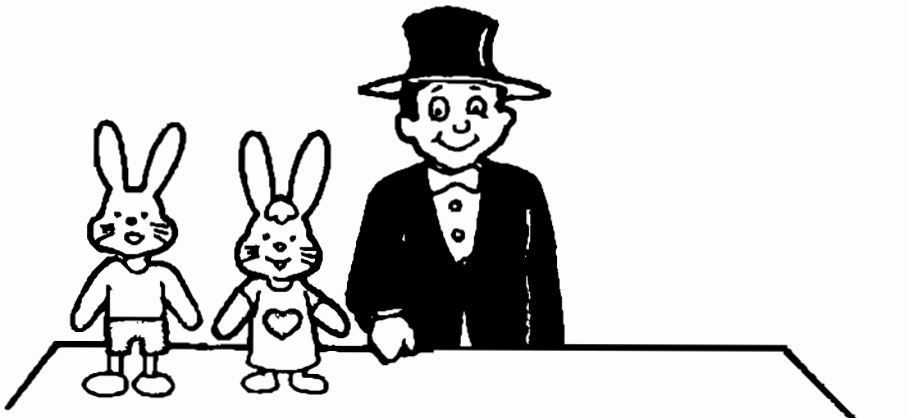

2 con thỏ

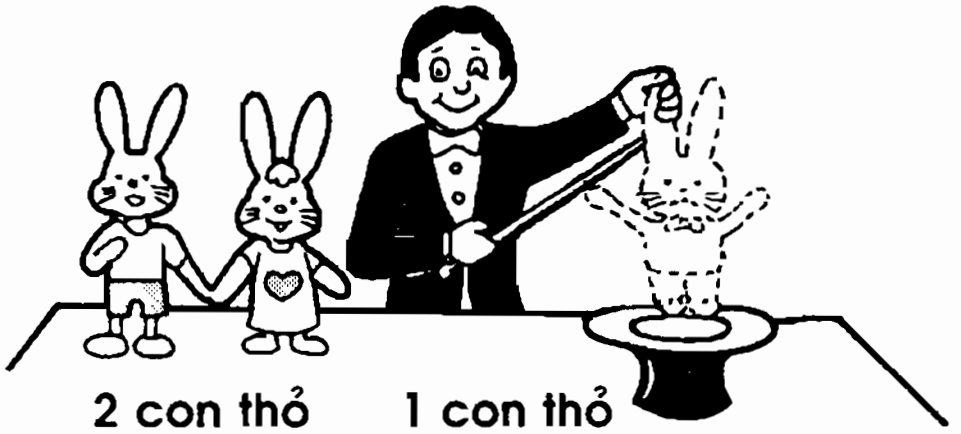

2 con thỏ 1 con thỏ

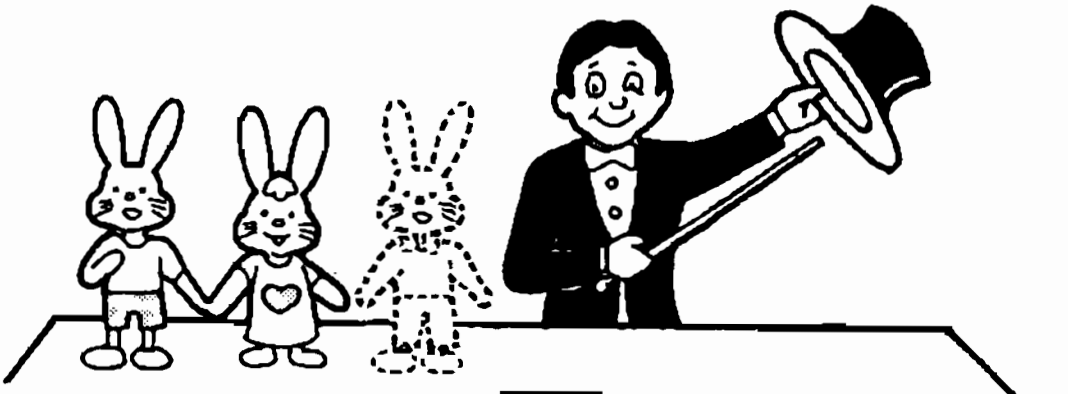

2 + 1 = ☐ con thỏ

Vẽ các chú thỏ bằng cách đồ nét.
Sau đó viết đáp số vào ô.

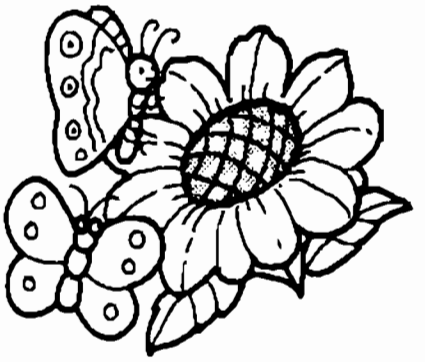

2 con bướm

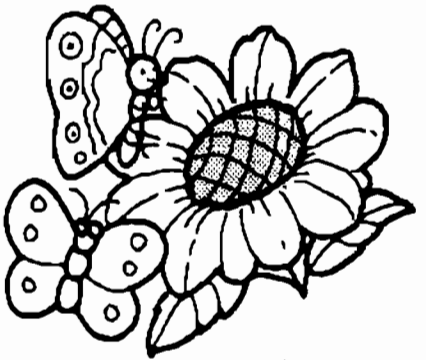

2 con bướm

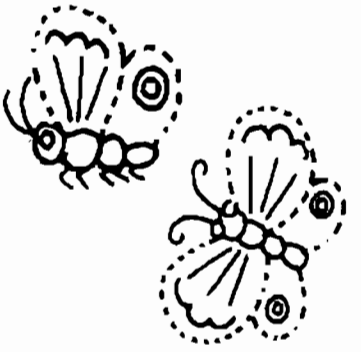

2 con bướm

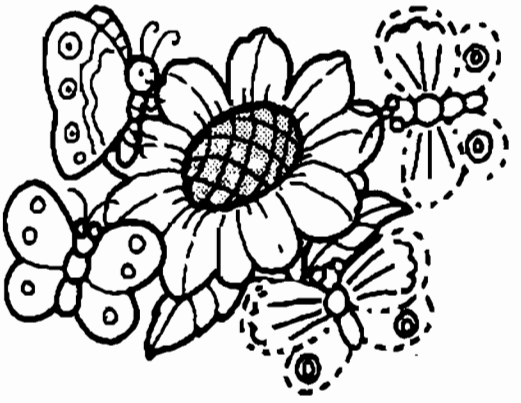

2 + 2 = ☐ con bướm

Vẽ các con bướm bằng cách đồ nét.
Sau đó viết đáp số vào ô.

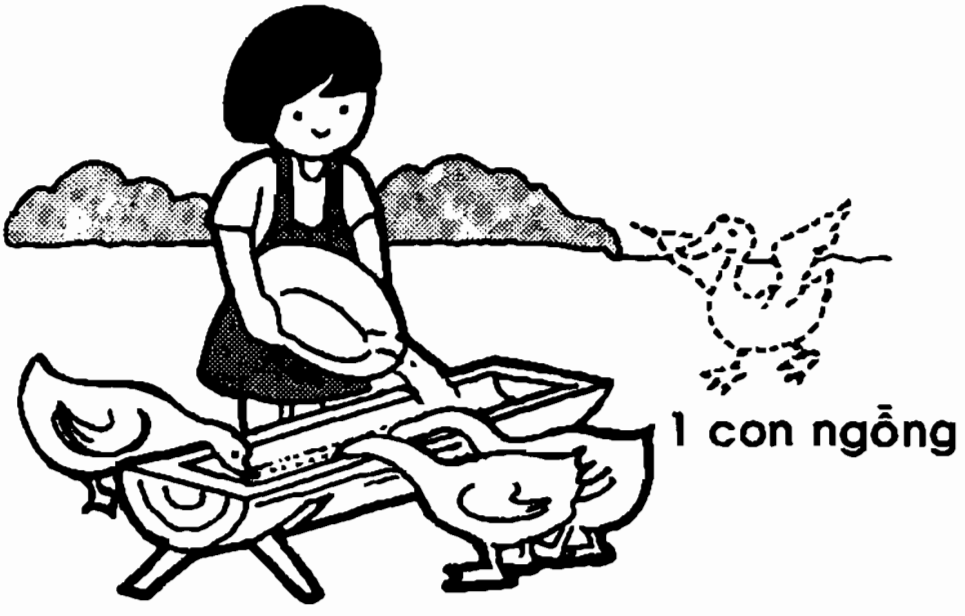

3 con ngỗng

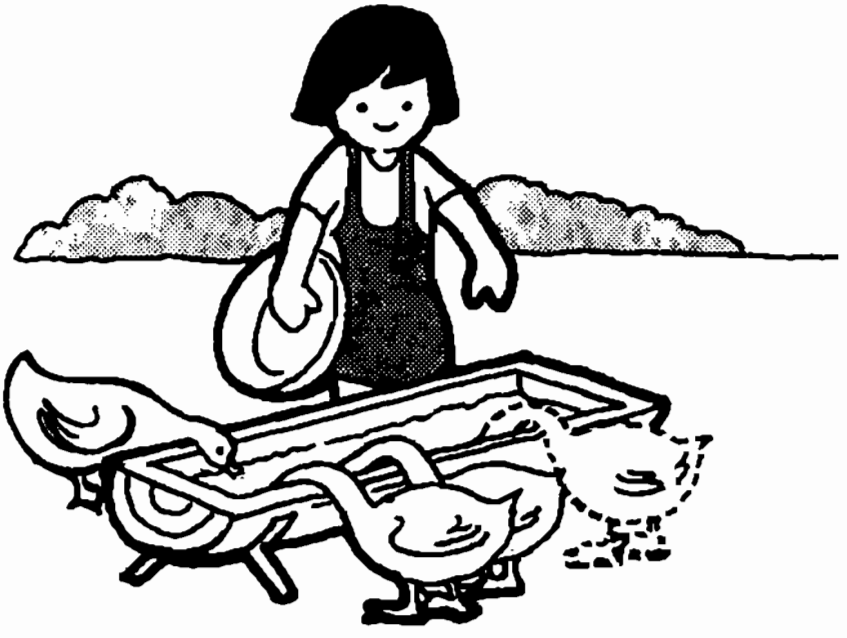

3 + 1 = ☐ con ngỗng

Vẽ các con ngỗng bằng cách đồ nét.
Sau đó viết đáp số vào ô.

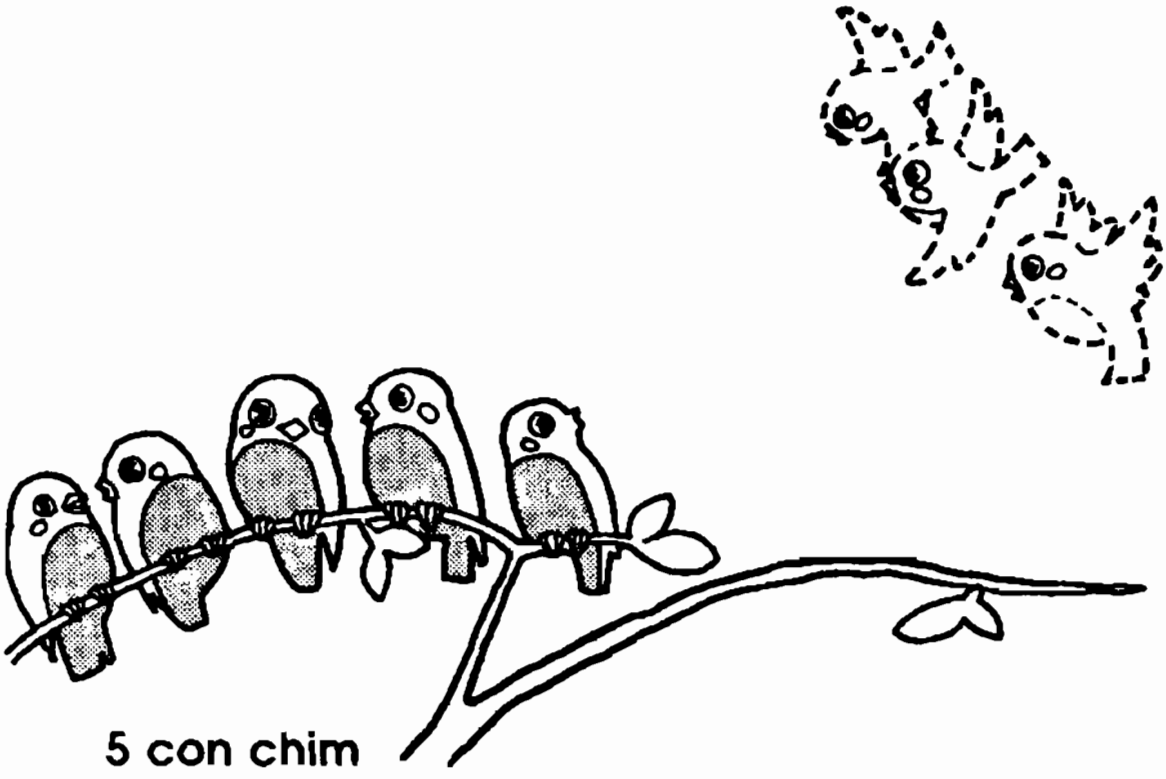

5 con chim

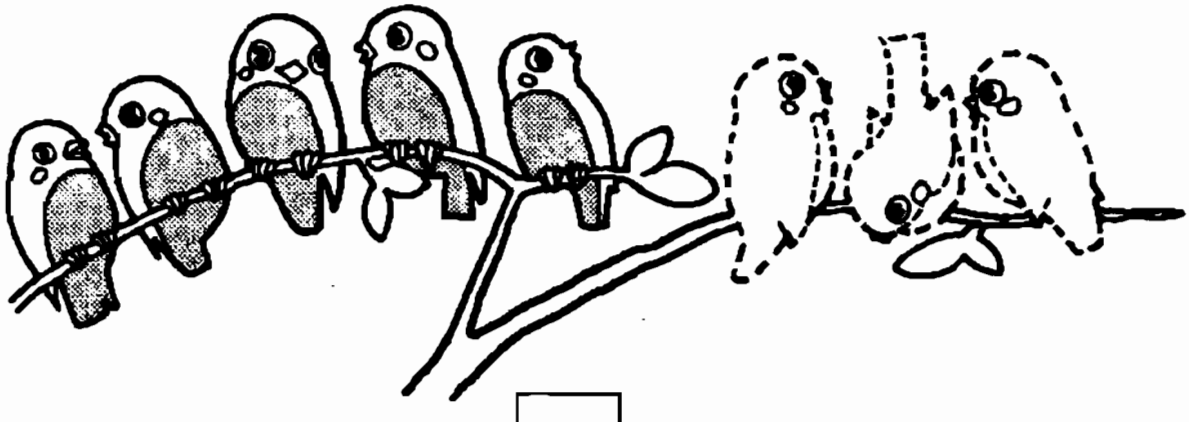

5 + 3 = ☐ con chim

Vẽ các chú chim bằng cách đồ nét.
Sau đó viết đáp số vào ô.

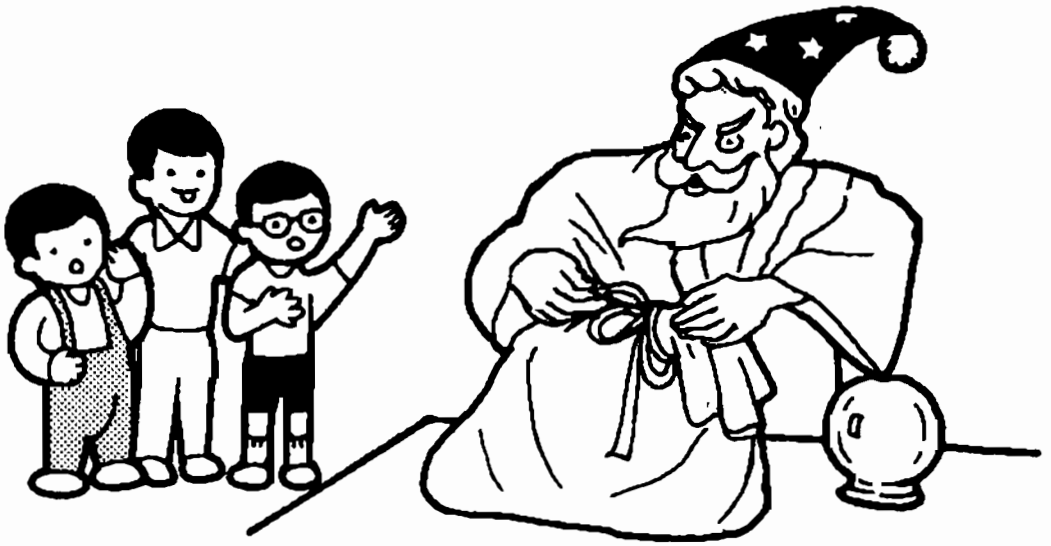

3 đứa trẻ

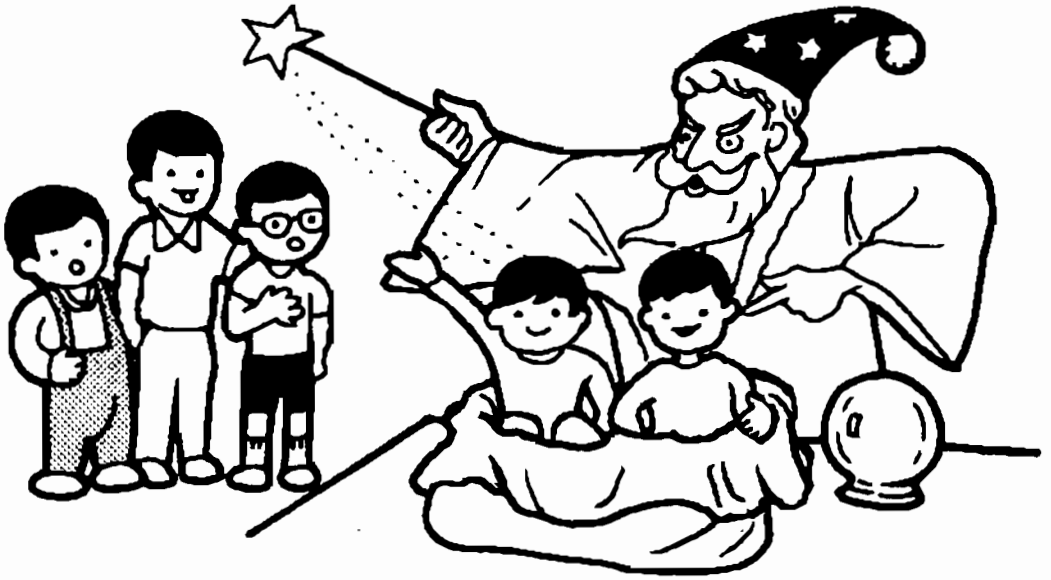

3 + 2 = ☐ đứa trẻ

Tô màu áo thun dài tay của 2 cậu bé.
Sau đó viết đáp số vào ô.

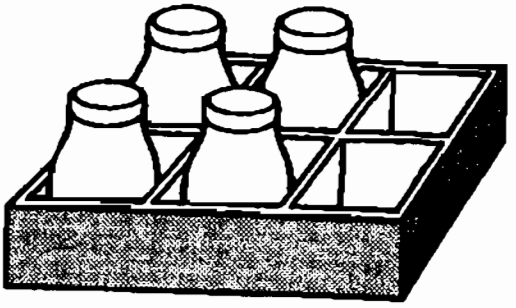

4 cái chai

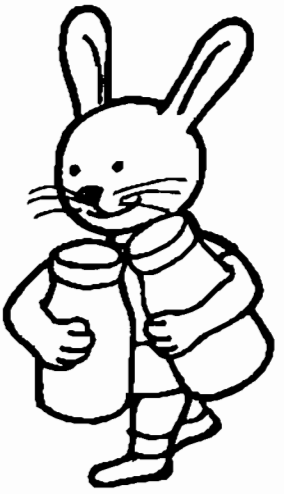

2 cái chai

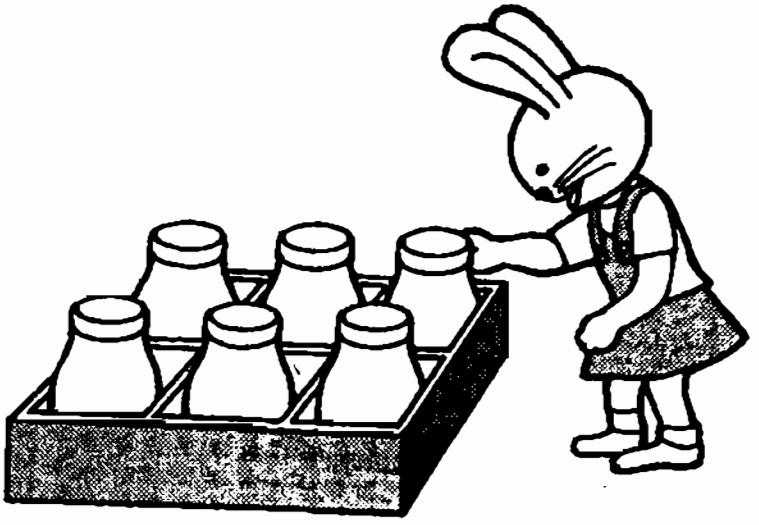

4 + 2 = ☐ cái chai

Tô màu 2 cái chai chú thỏ đang ôm.
Sau đó viết đáp số vào ô.

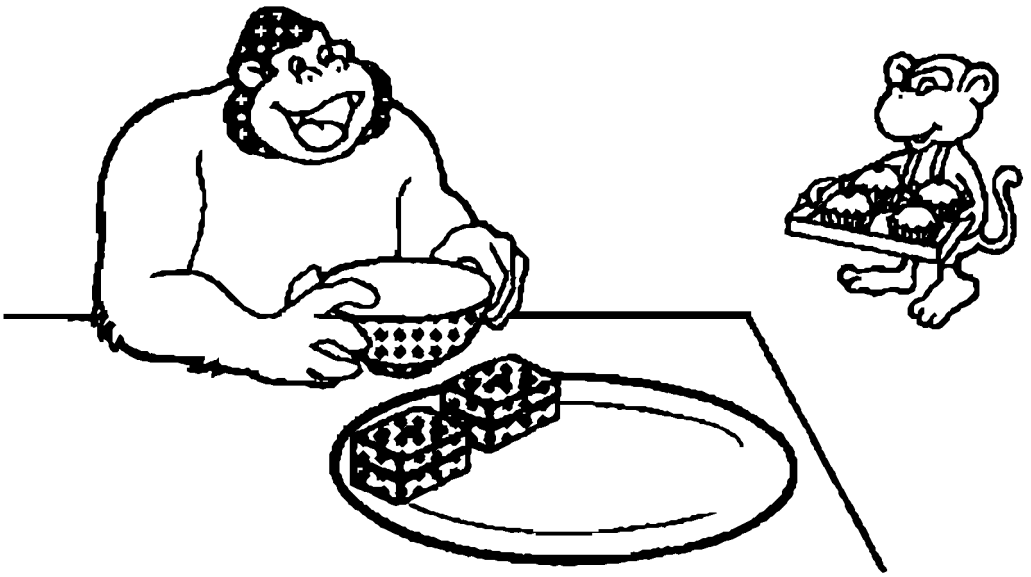

2 cái bánh

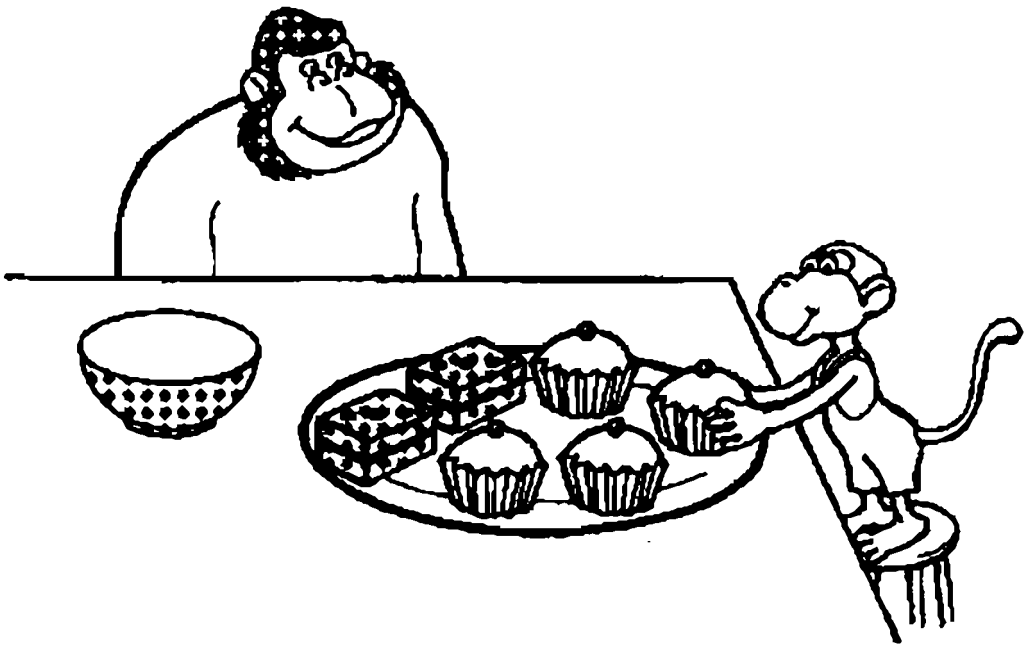

2 + 4 = ☐ cái bánh

Tô màu 4 cái bánh trên khay của khỉ.
Sau đó viết đáp số vào ô.

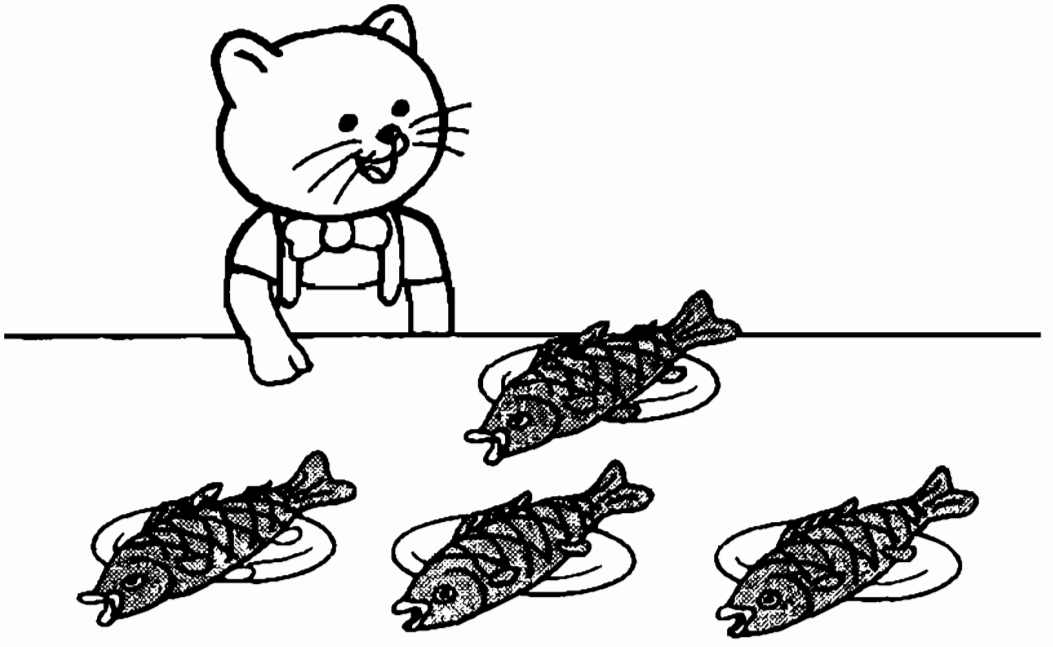

4 con cá

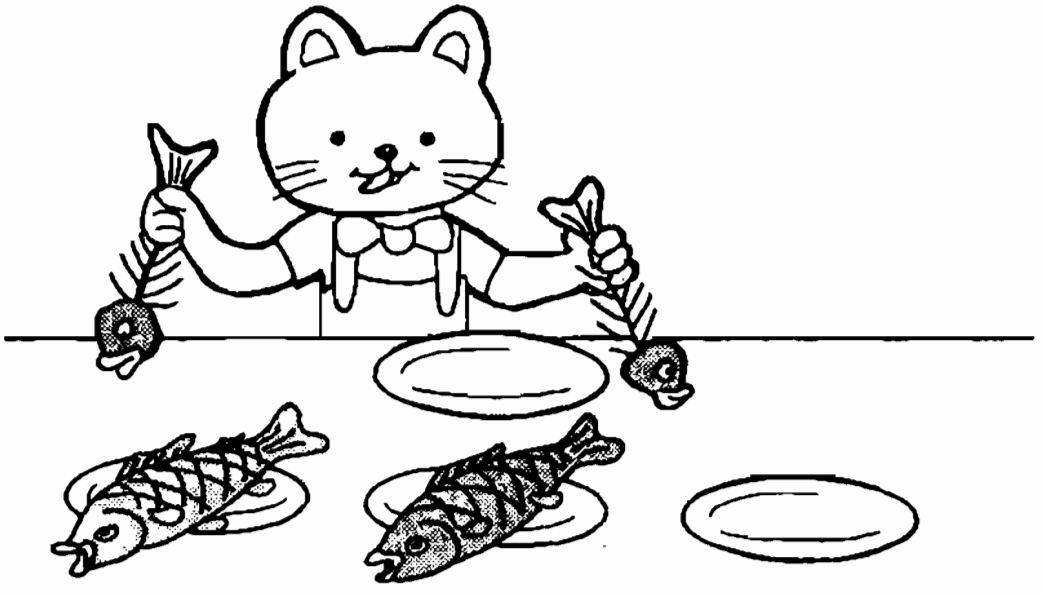

4 − 2 = ☐ con cá

Tô màu các đĩa không.
Sau đó viết đáp số vào ô.

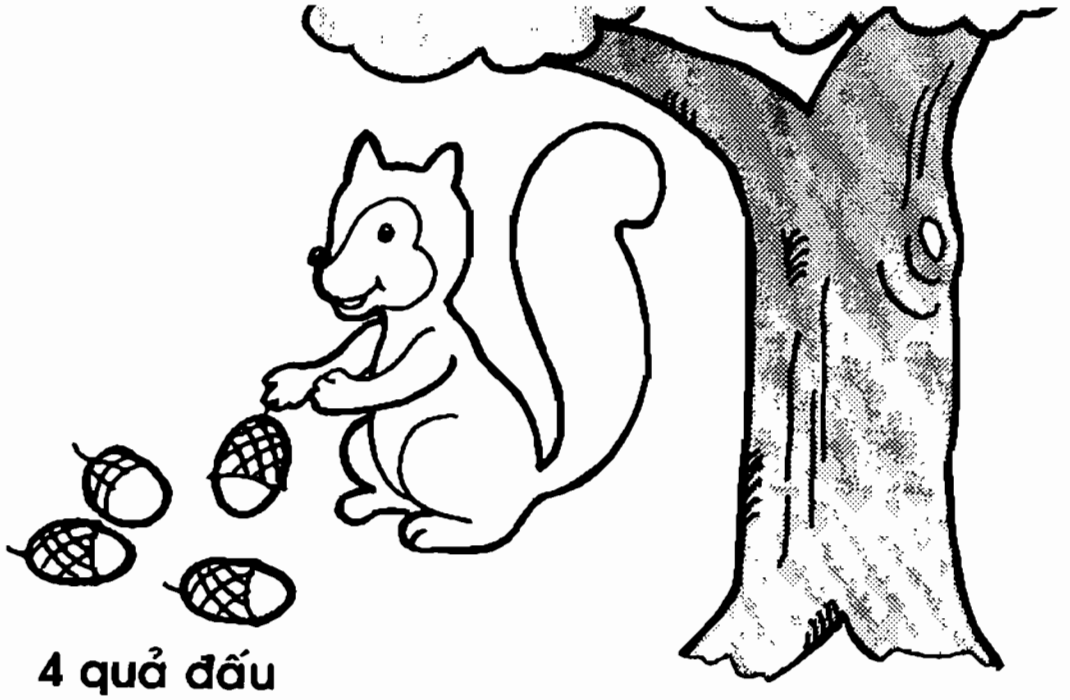

4 quả đấu

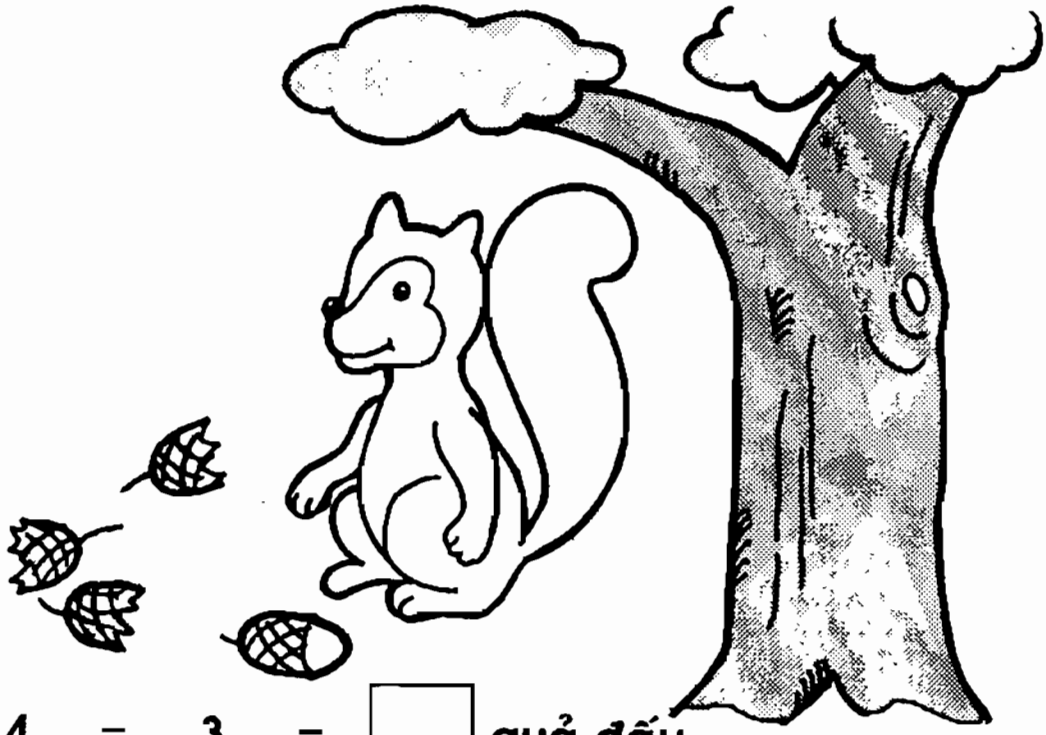

4 – 3 = ☐ quả đấu

Khoanh tròn các vỏ quả đấu.
Sau đó viết đáp số vào ô.

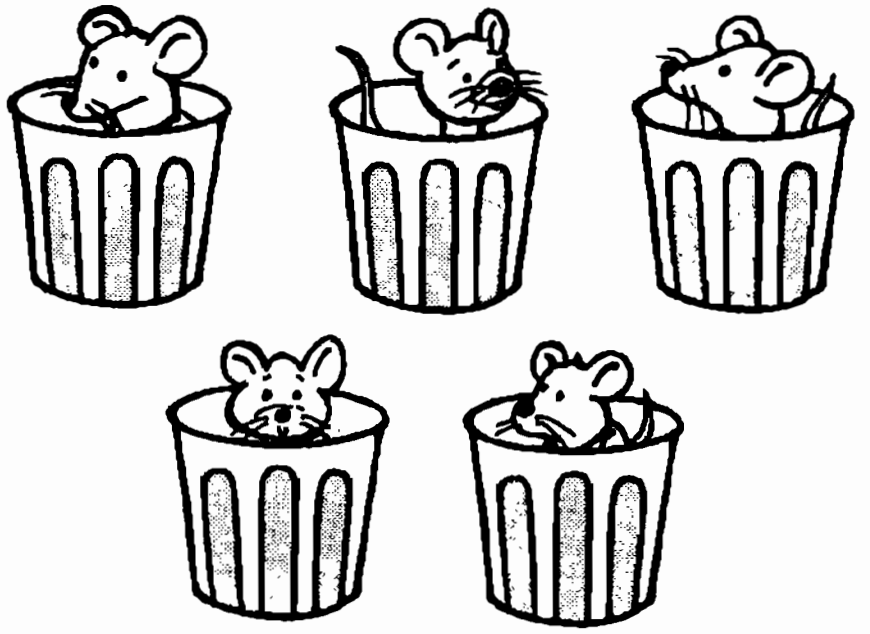

5 con chuột

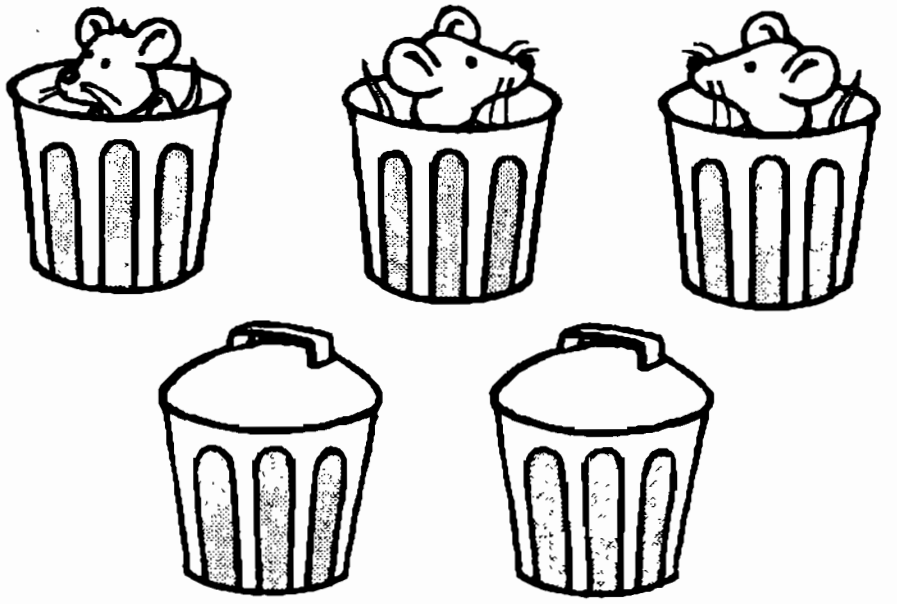

5 − 2 = ☐ con chuột

Tô màu các nắp vung.
Sau đó viết đáp số vào ô.

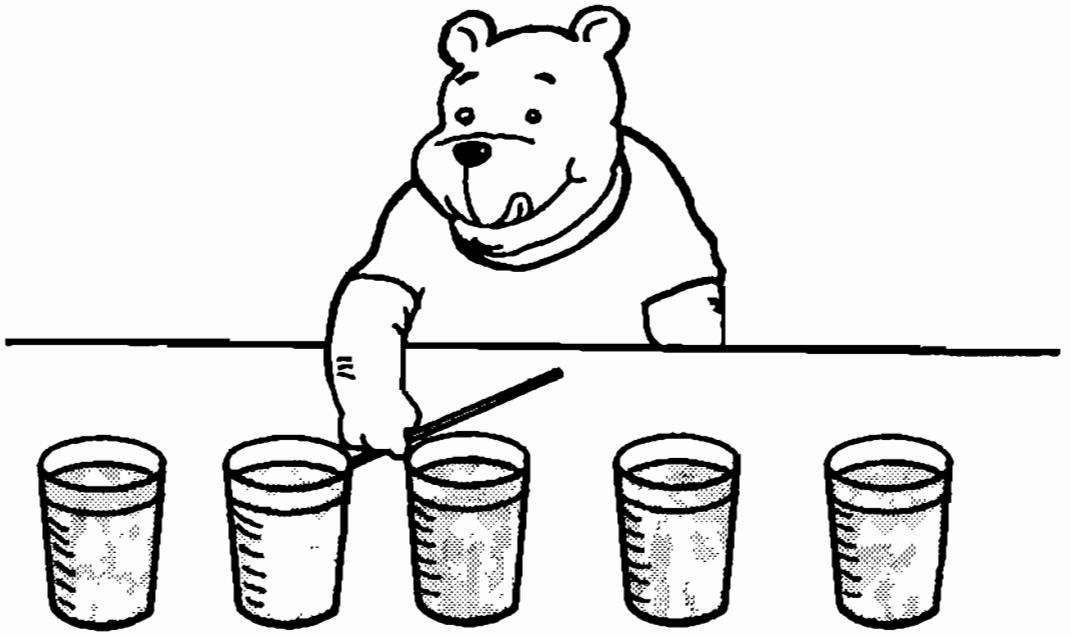

5 cái ly

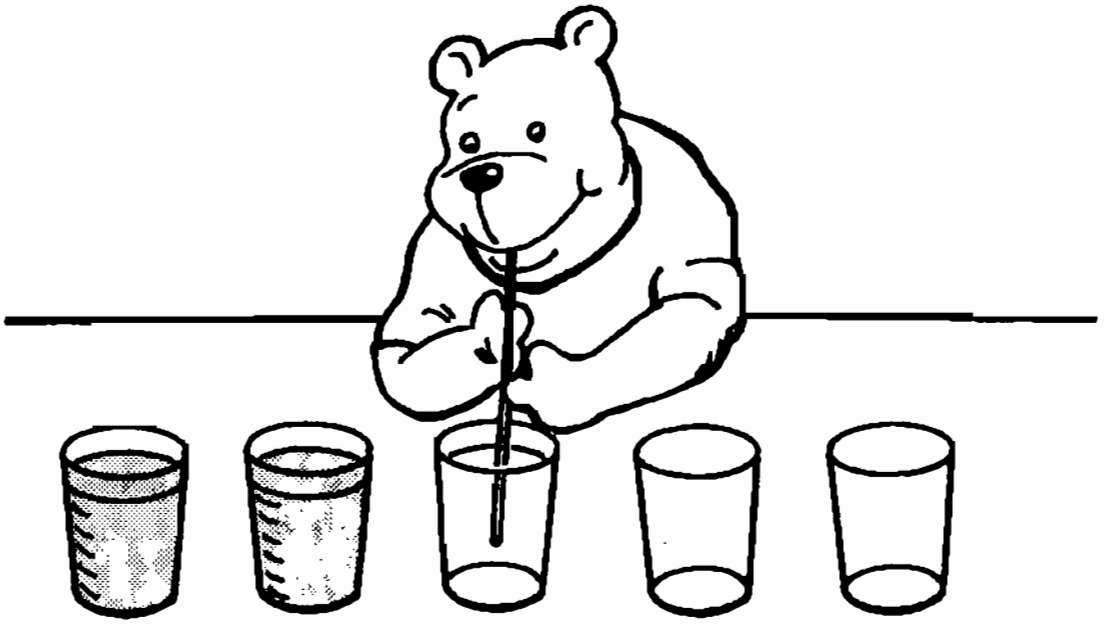

5 − 3 = ☐ cái ly

Tô màu 3 cái ly không.
Sau đó viết đáp số vào ô.

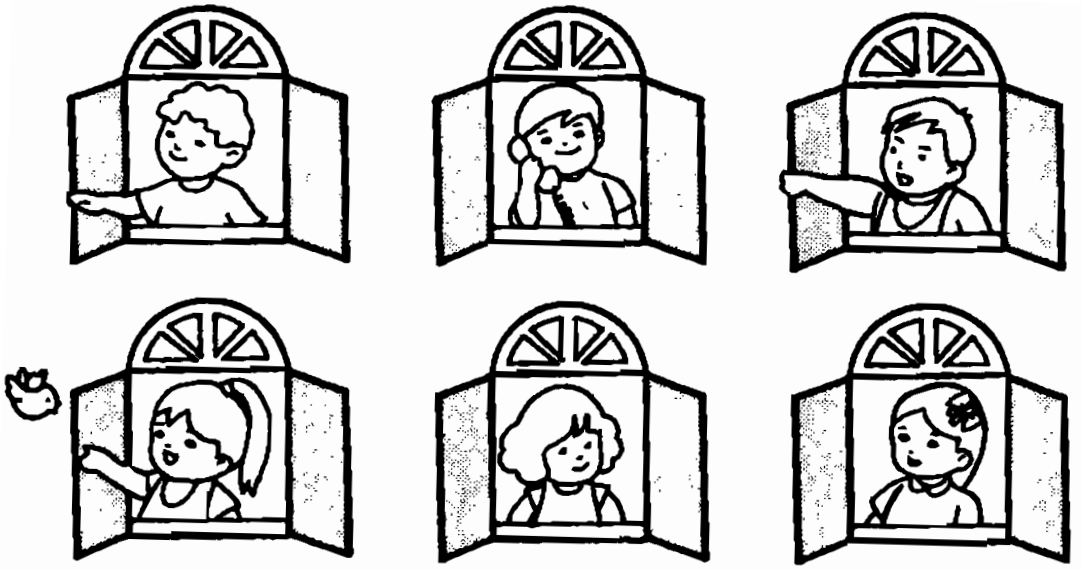

6 đứa trẻ

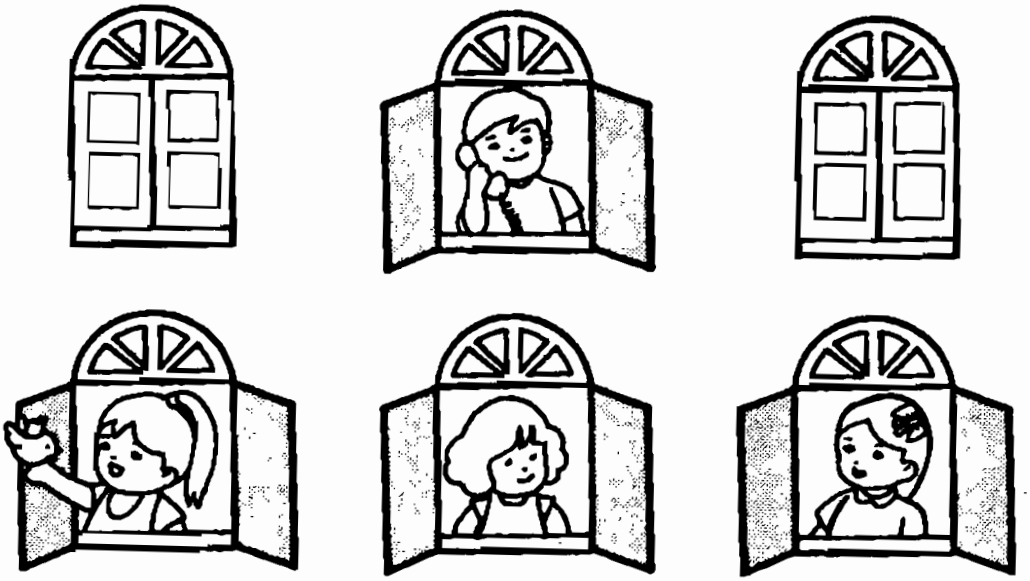

6 − 2 = ☐ đứa trẻ

Tô màu các khung cửa sổ đóng.
Sau đó viết đáp số vào ô.

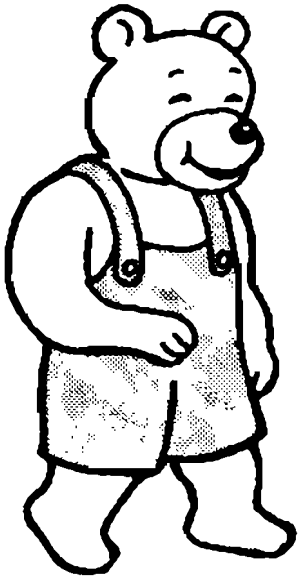

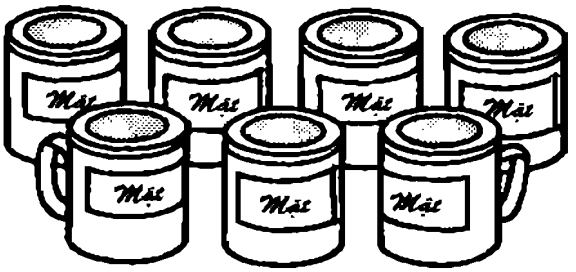

7 hũ mật

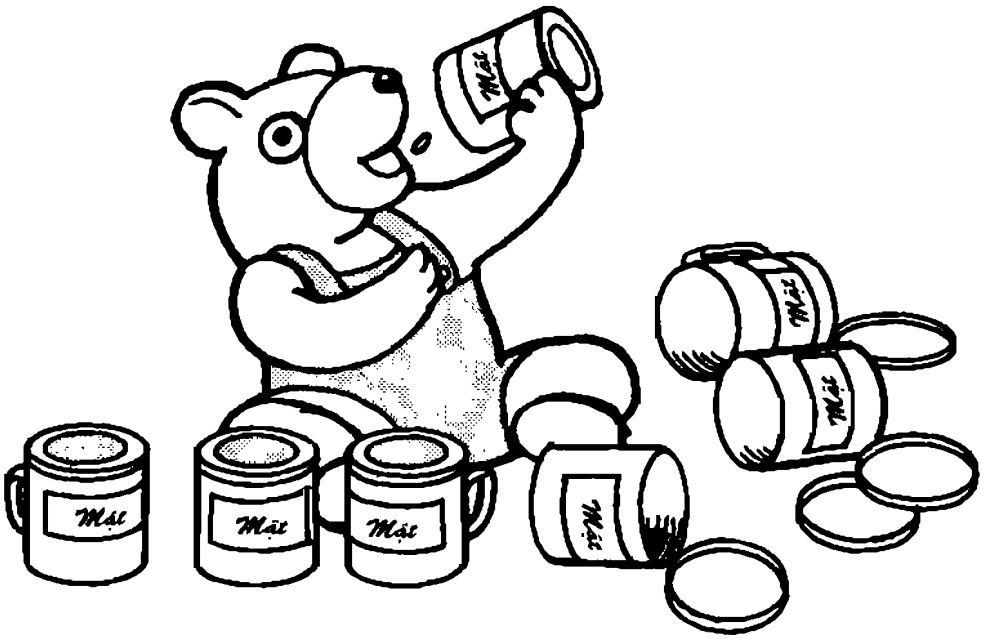

7 − 4 = ☐ hũ mật

Tô màu 4 hũ không.
Sau đó viết đáp số vào ô.

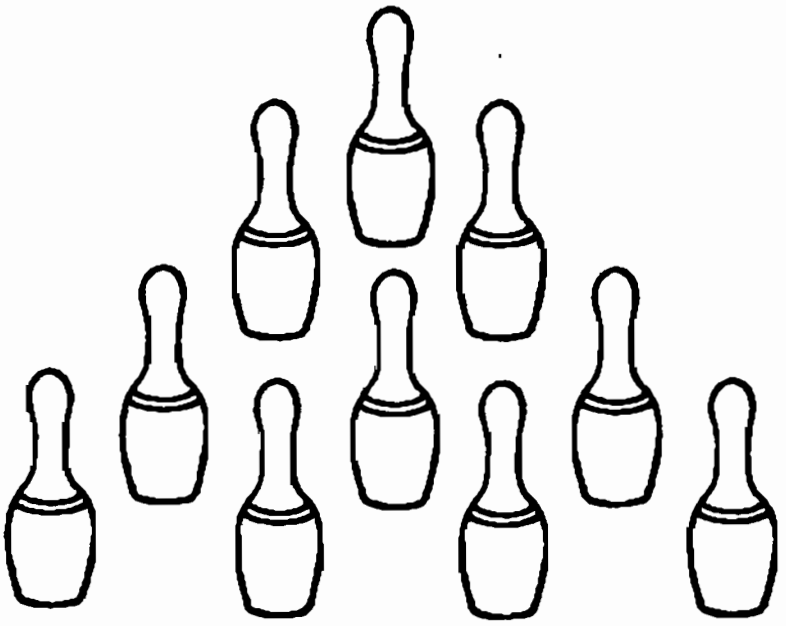

10 con ky

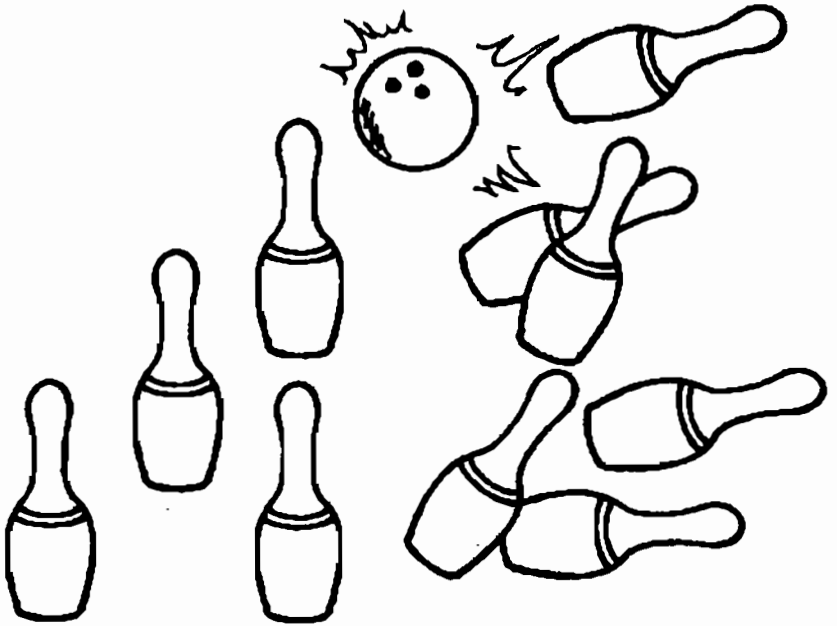

10 − 6 = ☐ con ky

Tô màu các con ky bowling bị ngã.
Sau đó viết đáp số vào ô.

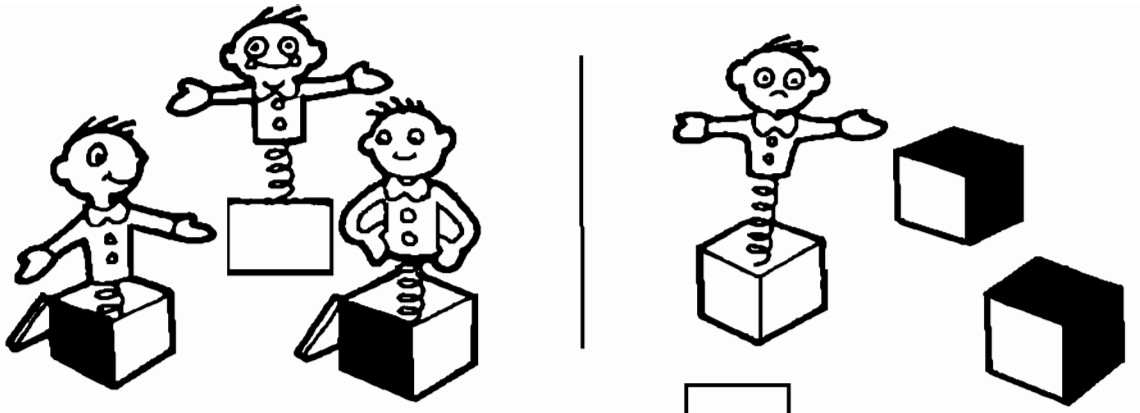

3 − 2 = ☐

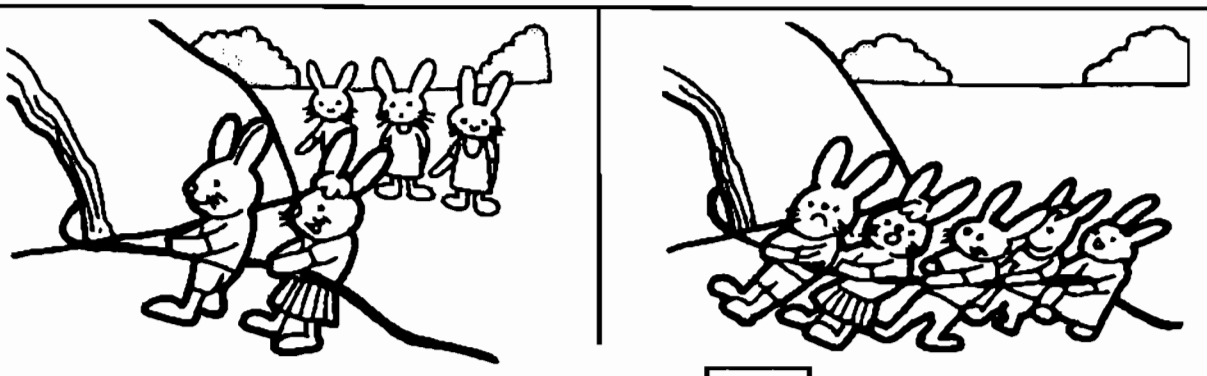

2 + 3 = ☐

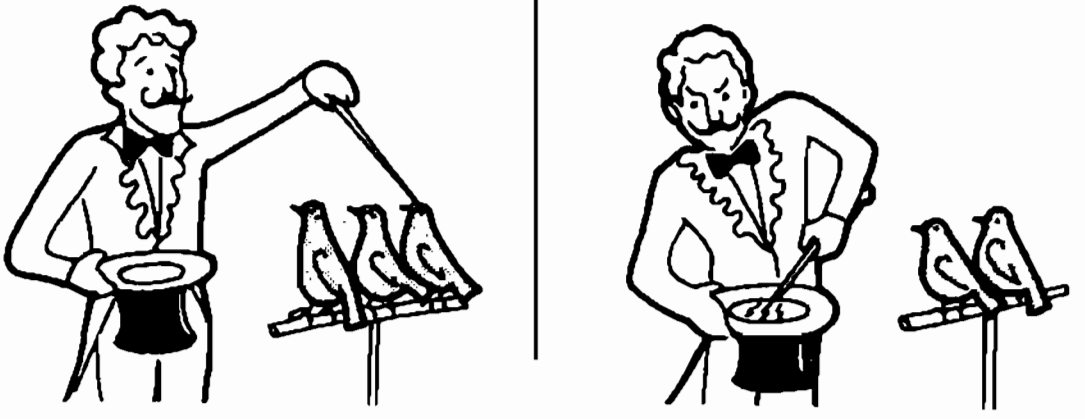

3 − 1 = ☐

Hoàn tất các phương trình.

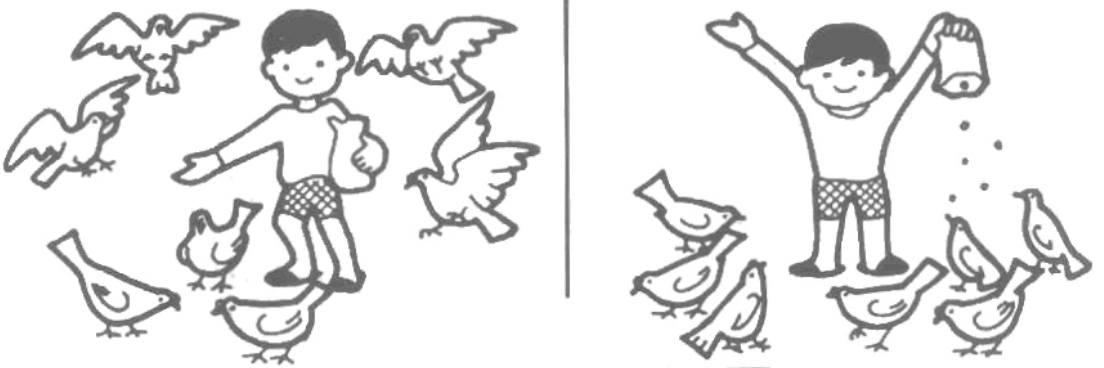

3 + 4 = ☐

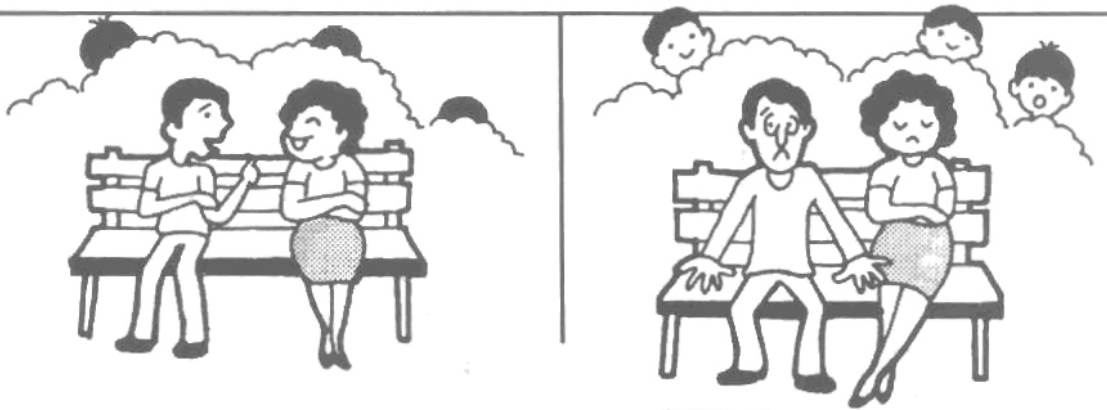

2 + 3 = ☐

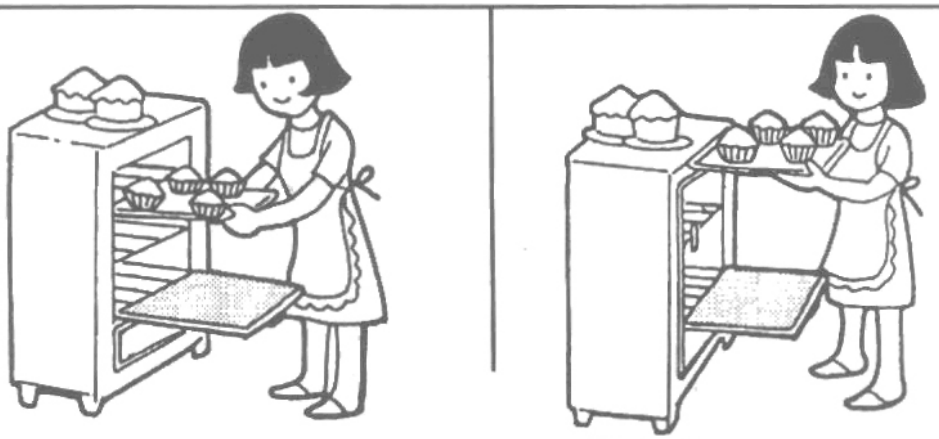

2 + 4 = ☐

Hoàn tất các phương trình.

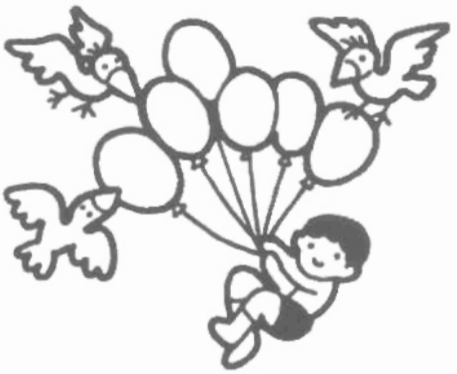

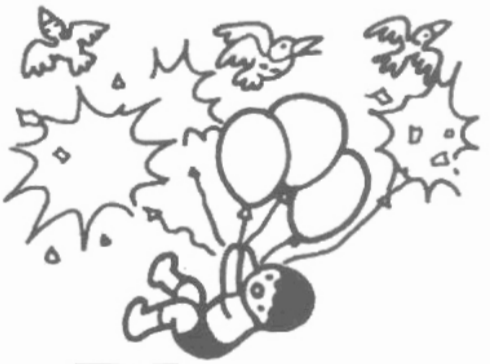

6 − 3 = ☐

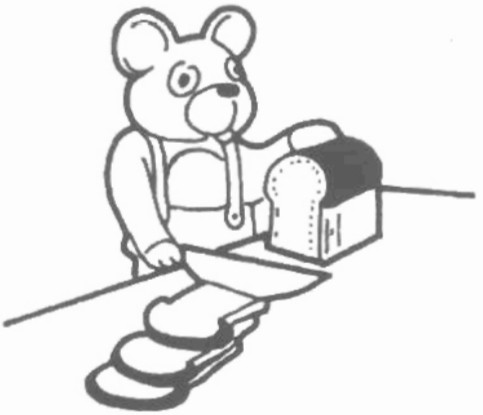

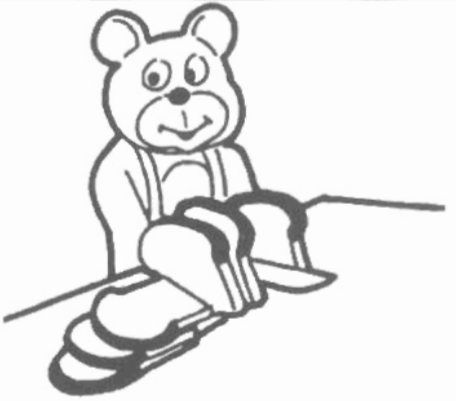

3 + 3 = ☐

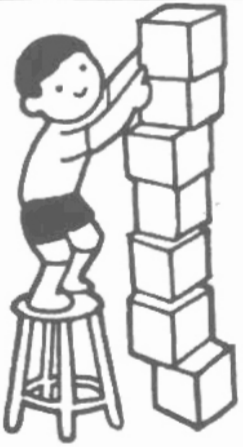

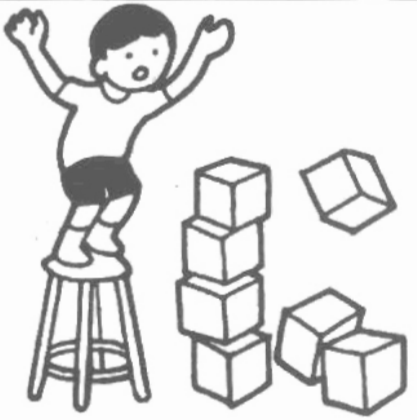

7 − 3 = ☐

Hoàn tất các phương trình.

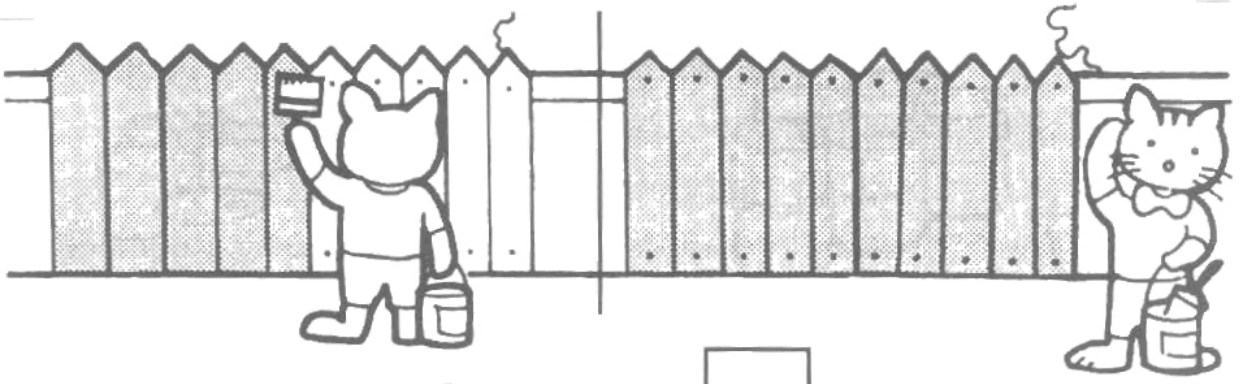

5 + 5 = ☐

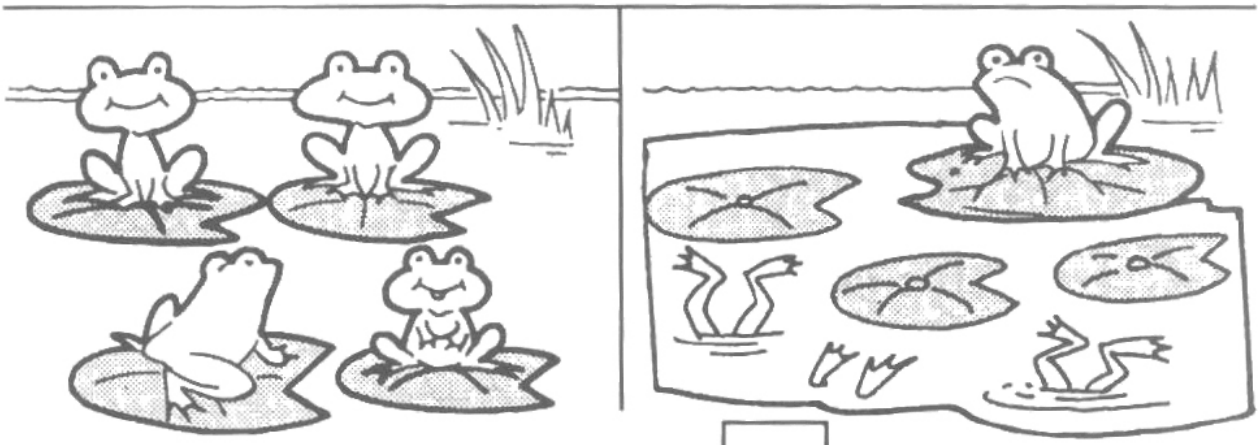

4 − 3 = ☐

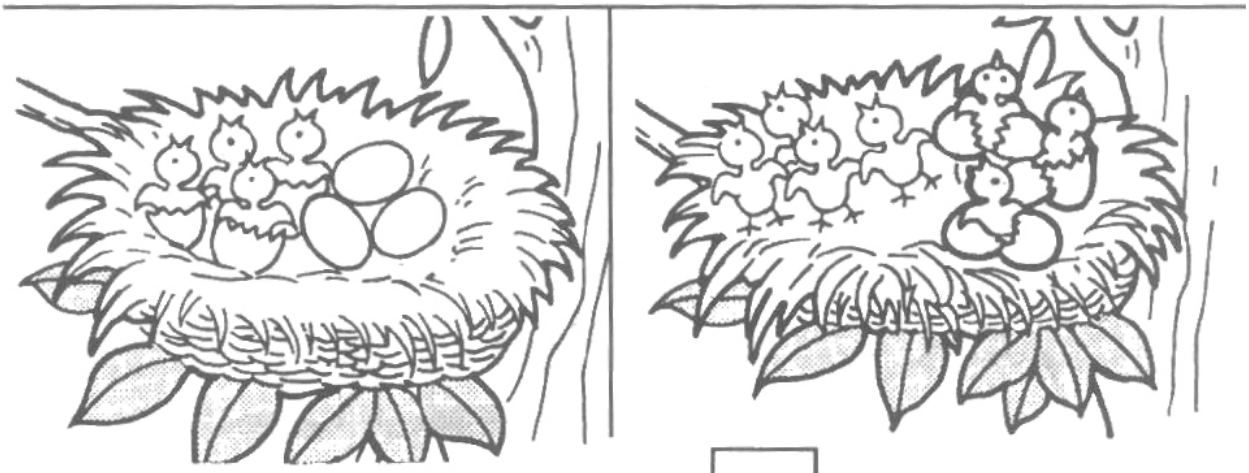

4 + 3 = ☐

Hoàn tất các phương trình.

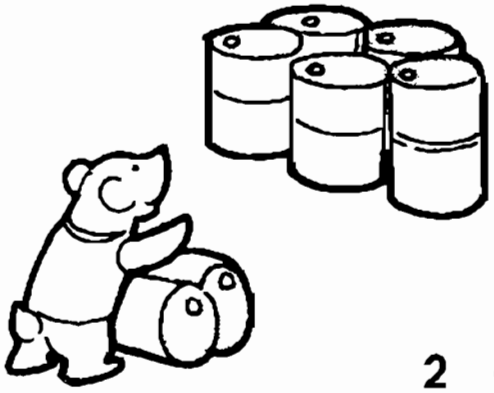

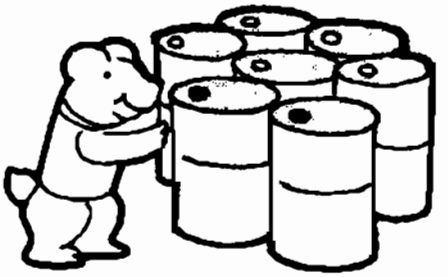

2 + 5 = ☐

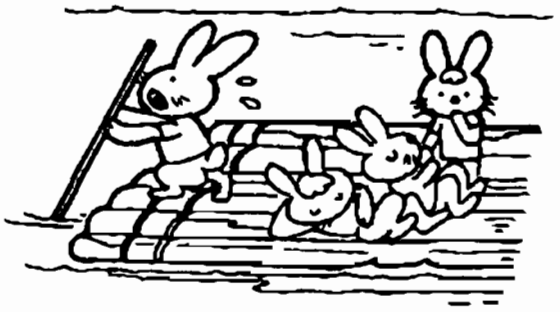

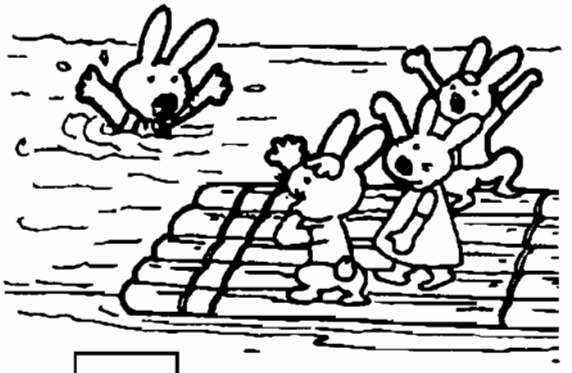

4 − 1 = ☐

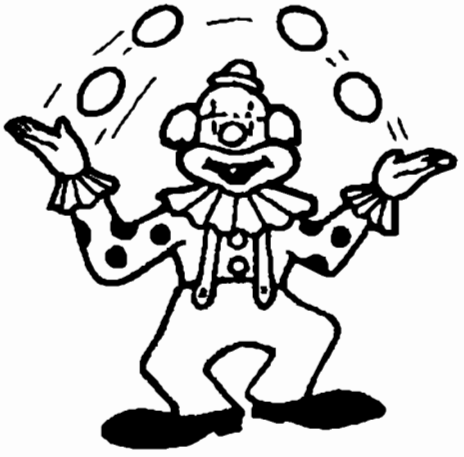

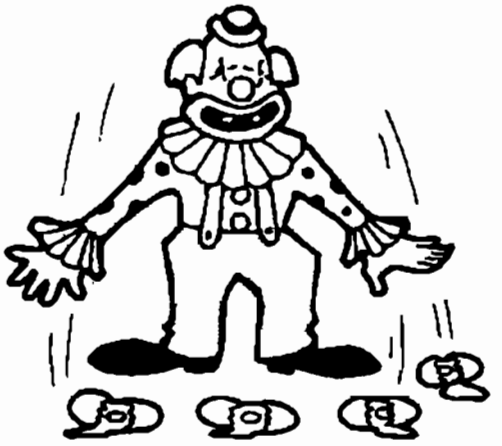

4 − 4 = ☐

Hoàn tất các phương trình.

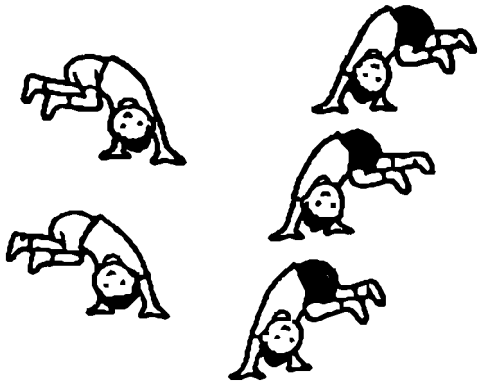

2 + 3 = ☐

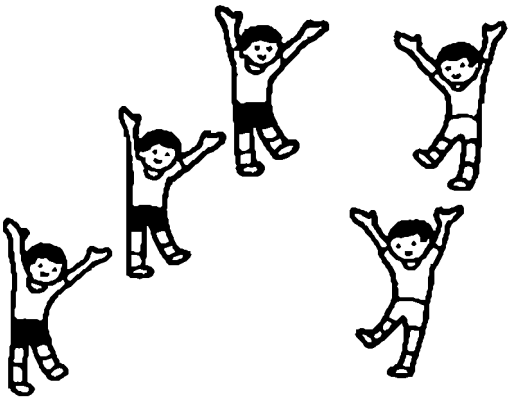

3 + 2 = ☐

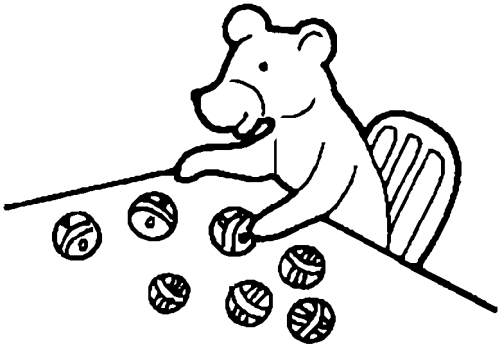

3 + 4 = ☐

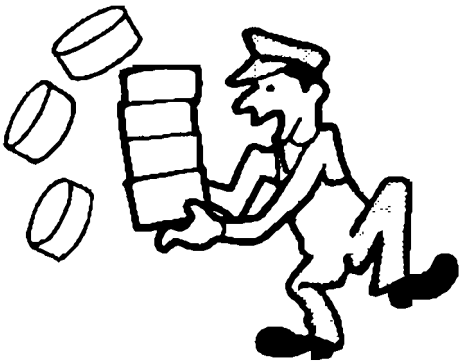

7 − 3 = ☐

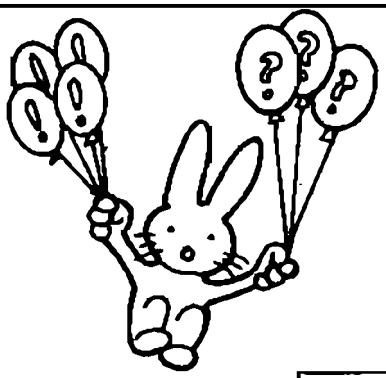

4 + 3 = ☐

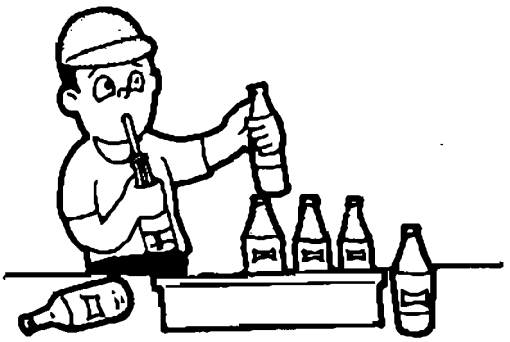

7 − 4 = ☐

Hoàn tất các phương trình.

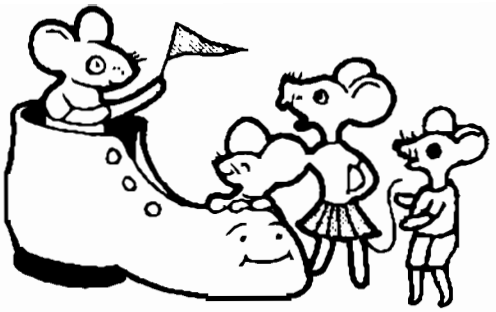

1 + 3 = ☐

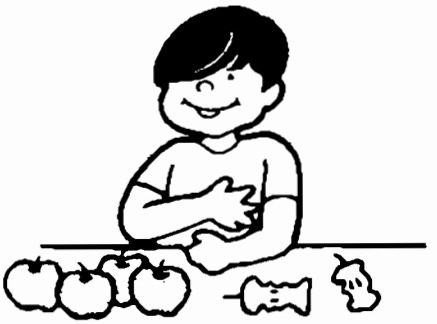

6 − 2 = ☐

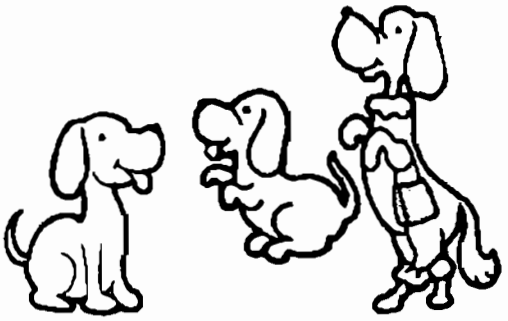

1 + 2 = ☐

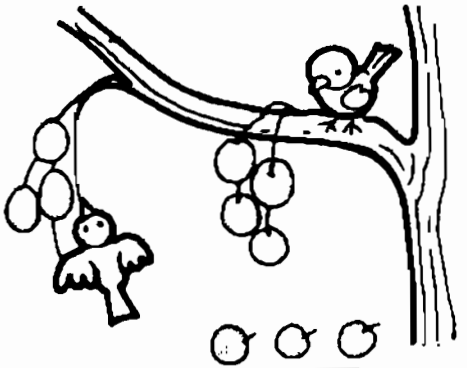

10 − 3 = ☐

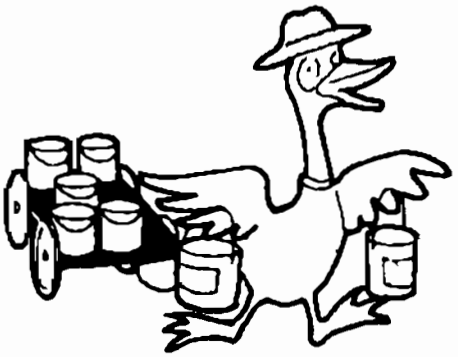

5 + 2 = ☐

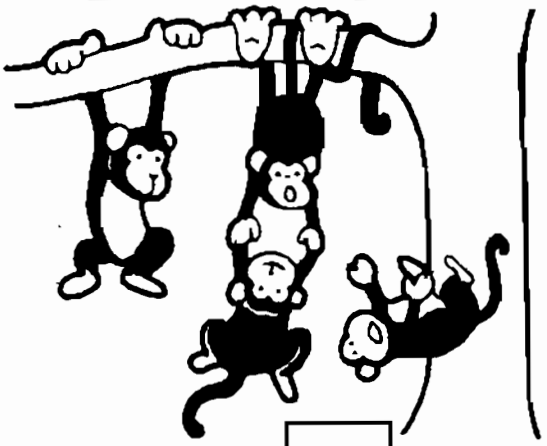

4 − 1 = ☐

Hoàn tất các phương trình.

HẾT

TOÁN MẪU GIÁO

QUYỂN 3

Quyển sách thực hành này gồm 12 đơn vị bài học, được biên soạn dựa trên chương trình giáo dục của Singapore nhằm giúp trẻ mẫu giáo học những khái niệm toán học cơ bản.

Mỗi đơn vị bài học bao gồm nhiều bài tập khác nhau, chú trọng vào khái niệm đã được trình bày, cung cấp cho trẻ phần luyện tập phong phú về các kỹ năng ghép, phân loại, đếm, so sánh và sắp xếp.

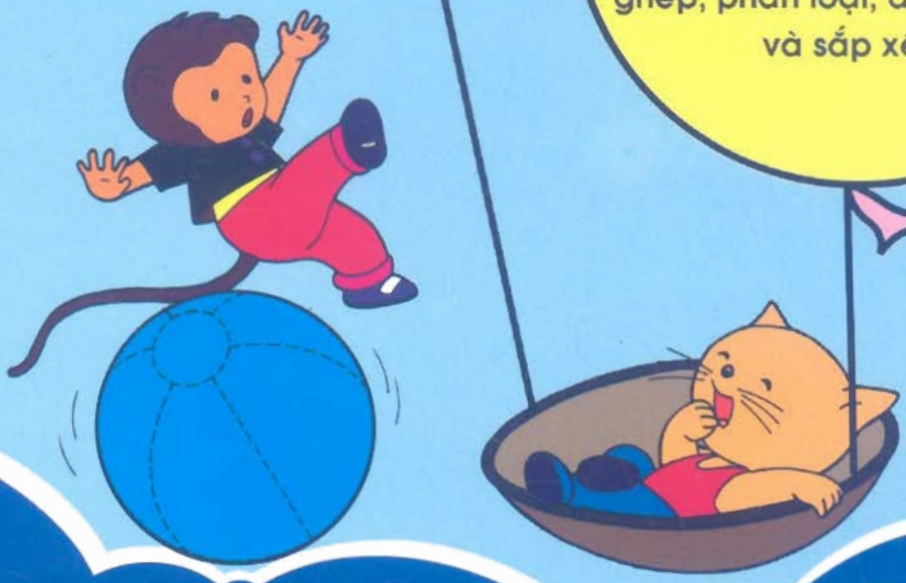

TỔNG PHÁT HÀNH
nhà sách QUỲNH MAI
474 - 476 NGUYỄN THỊ MINH KHAI - Q.3 - TP. HCM
ĐT: (08)38355907 - 38355915, FAX: 38355915
Email: saigonbook@hcm.fpt.vn

8 935211 401365
Giá bìa: 18.000đ